Gøy Addisjon

Finn det manglende tallet for å fullføre addisjonen!

1. 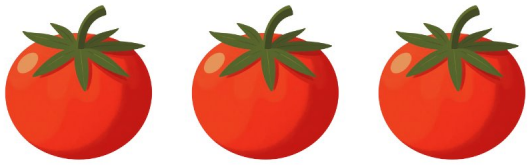 + ___ = 8

2. 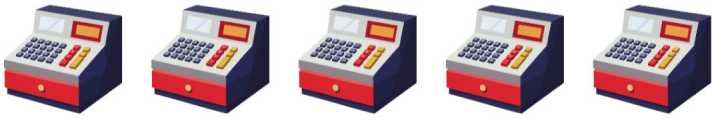 + ___ = 9

3. 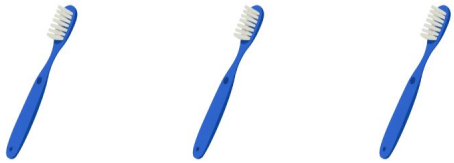 + ___ = 5

4. 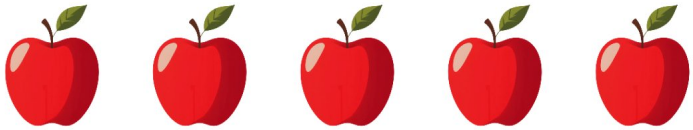 + ___ = 6

5. 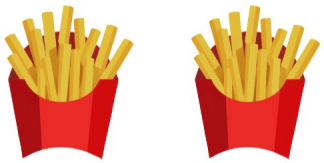 + ___ = 4

6. 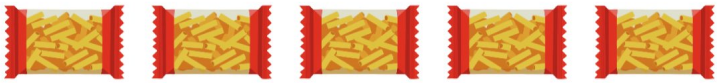 + ___ = 7

Made with LessonCraftStudio.com