Hvor mye tid gikk?

Navn: _____ Dato: _____

Sammenlign de to klokkene. Skriv hvor mange timer som gikk.

1

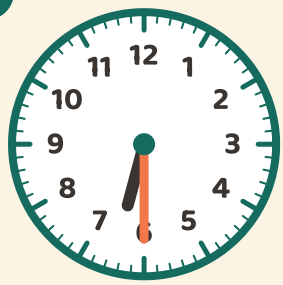

→

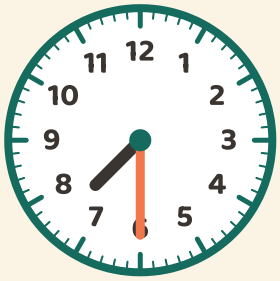

2

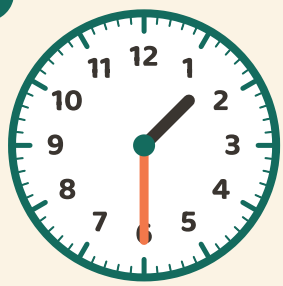

→

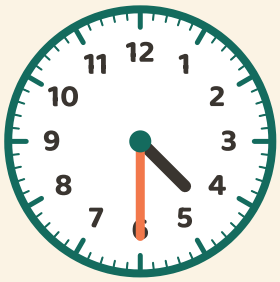

3

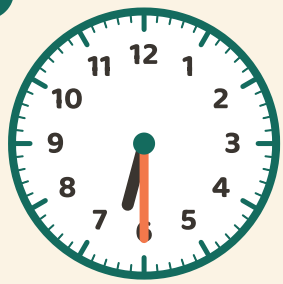

→

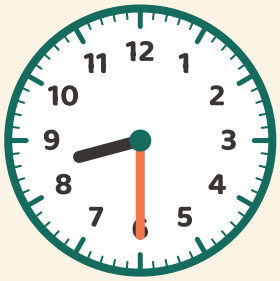

4

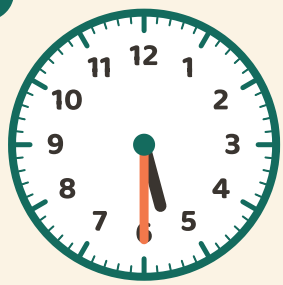

→

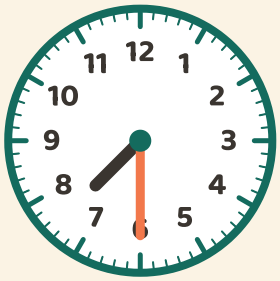