Legg sammen bildene

Navn: _____ Dato: _____

Tell begge gruppene. Skriv hvor mange det er til sammen.

1

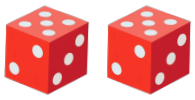 + 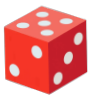 = ☐

2

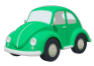 + 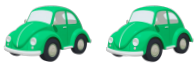 = ☐

3

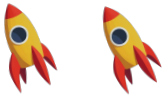 + 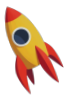 = ☐

4

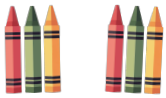 + 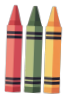 = ☐

5

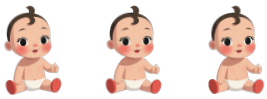 + 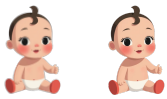 = ☐