Skattejakt

Følg sporene og finn skatten!

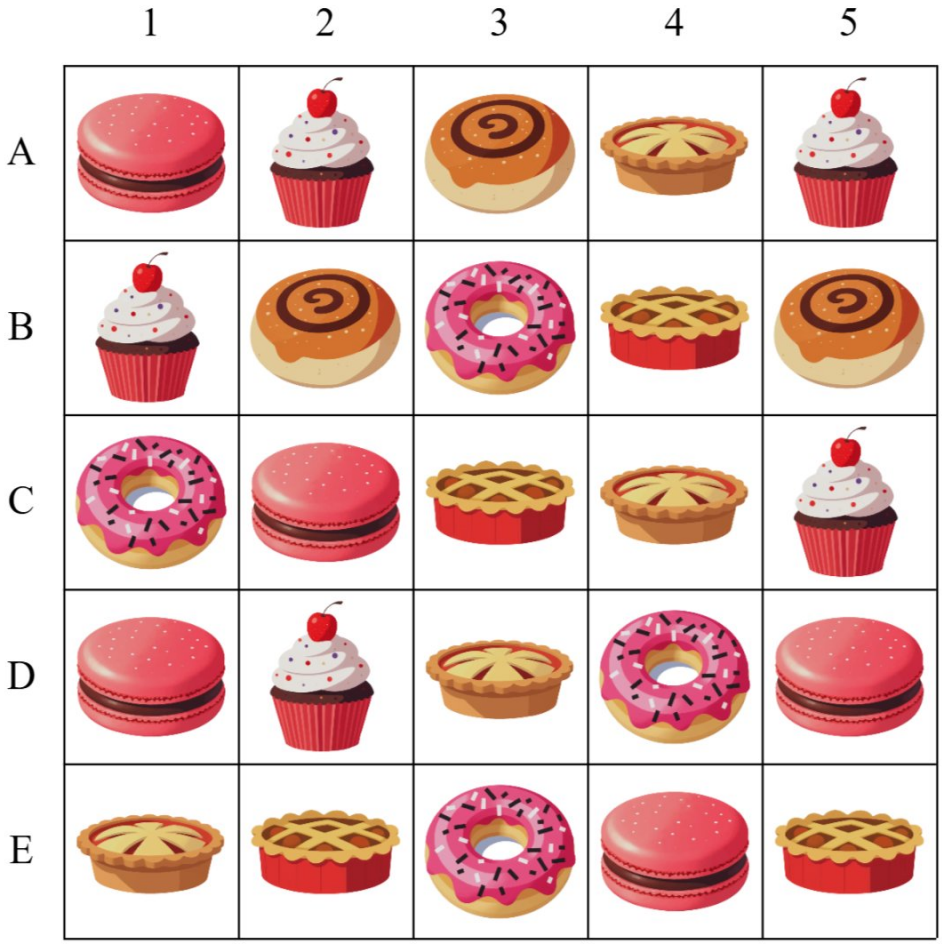

Start ved C5.
Flytt nordover 1 rute.
Flytt sørover 1 rute.
Flytt sørover 1 rute.
Flytt nordover 3 ruter Hvor er skatten?

Made with LessonCraftStudio.com