Skattejakt

Følg sporene og finn skatten!

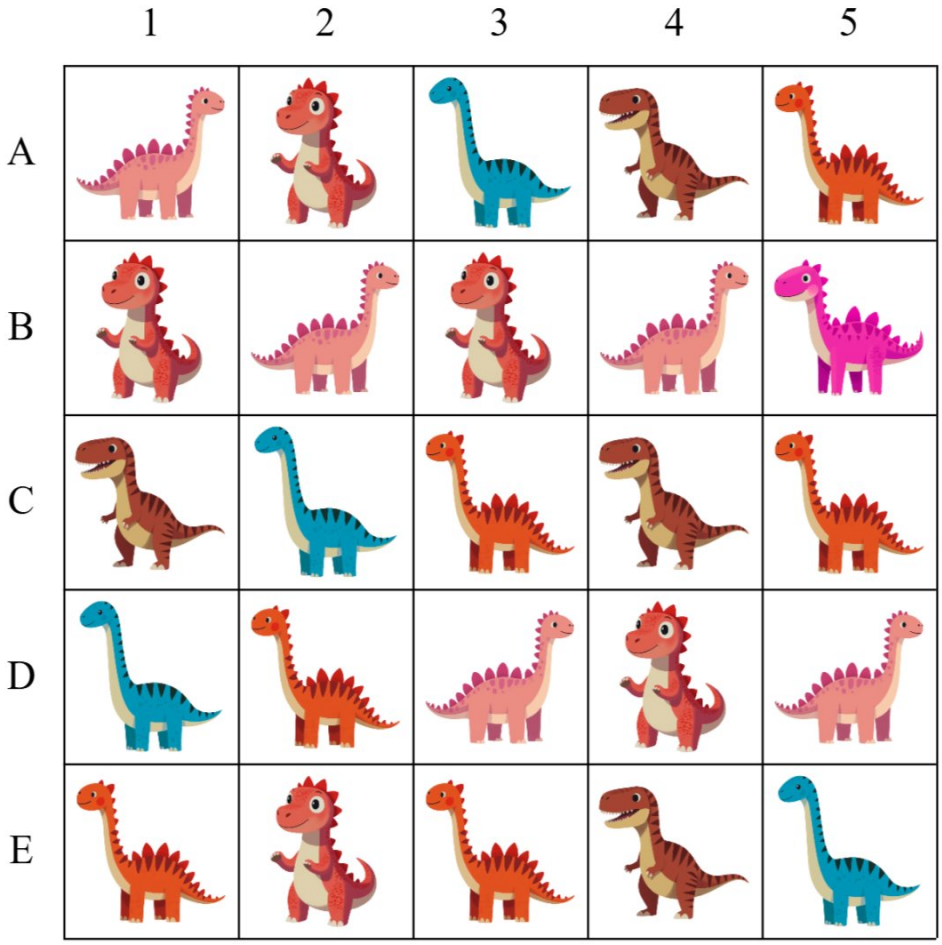

Start ved B3.
Flytt vestover 1 rute.
Flytt sørover 2 ruter.
Flytt sørover 1 rute.
Flytt østover 3 ruter Hvor er skatten?

Made with LessonCraftStudio.com