Skattejakt

Følg sporene og finn skatten!

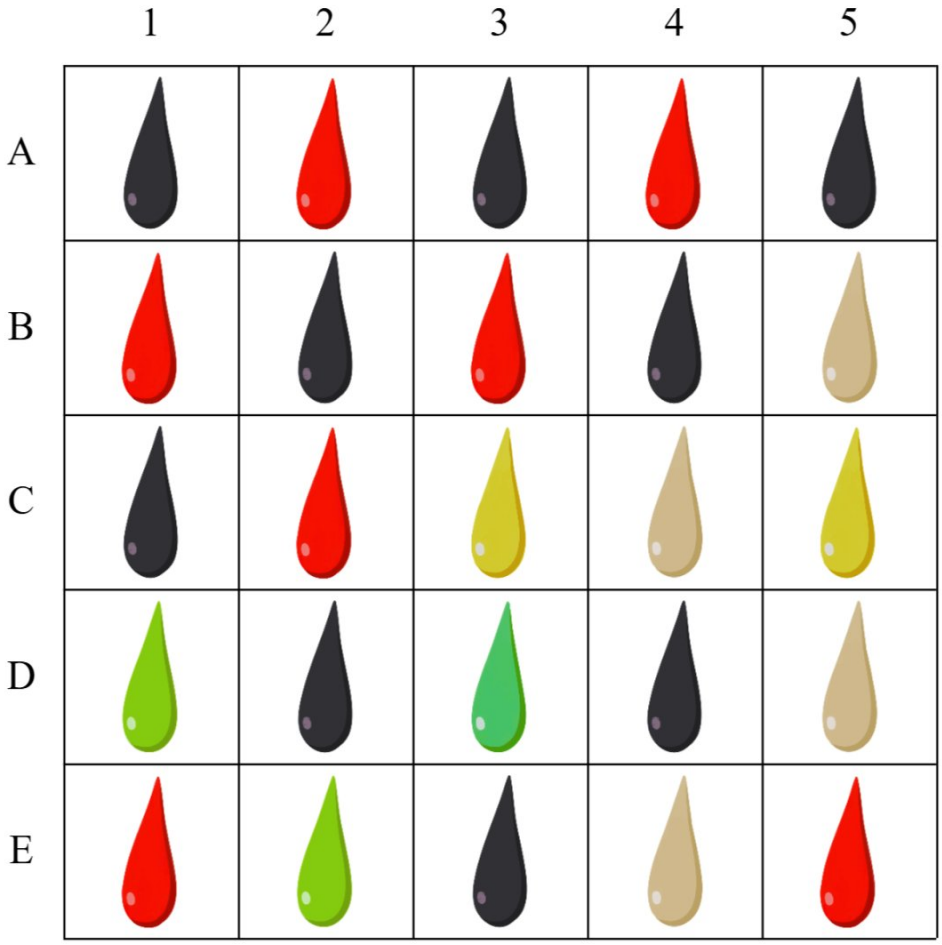

Start ved A4.
Flytt vestover 3 ruter.
Flytt sørover 2 ruter.
Flytt sørover 2 ruter.
Flytt østover 3 ruter Hvor er skatten?

Made with LessonCraftStudio.com