Skattejakt

Følg sporene og finn skatten!

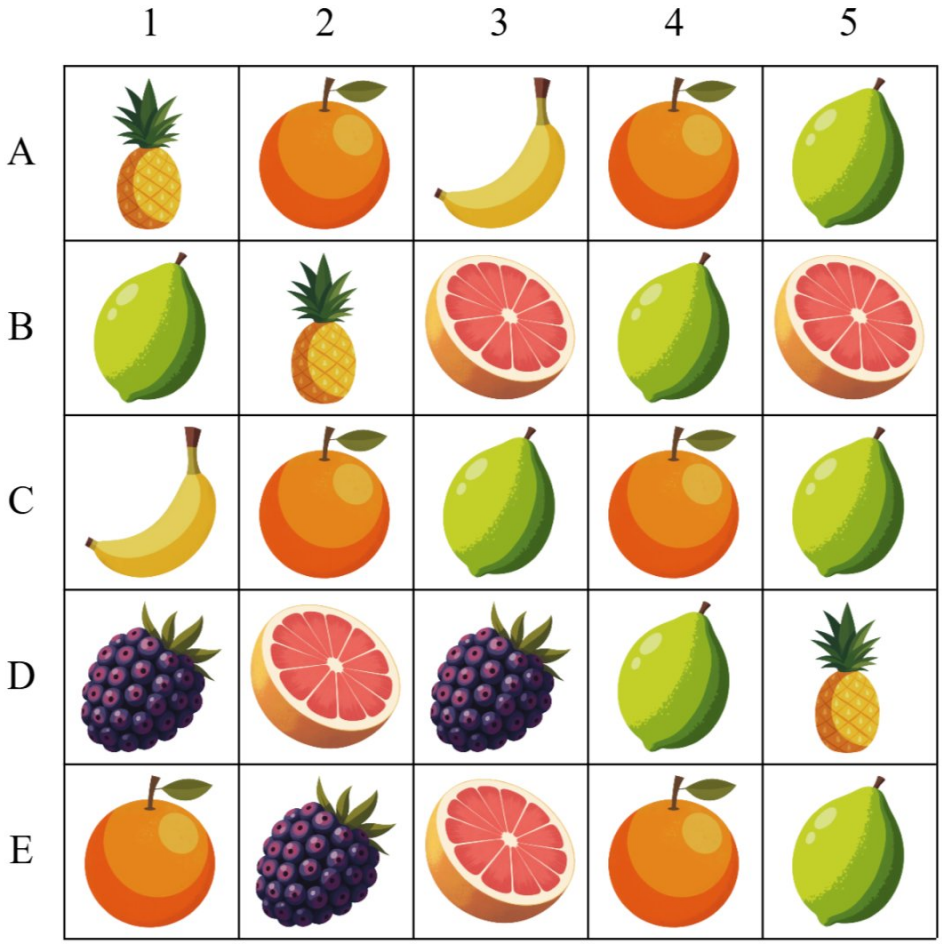

Start ved E2.
Flytt østover 1 rute.
Flytt nordover 3 ruter.
Flytt vestover 1 rute.
Flytt østover 3 ruter Hvor er skatten?

Made with LessonCraftStudio.com