Skattejakt

Følg sporene og finn skatten!

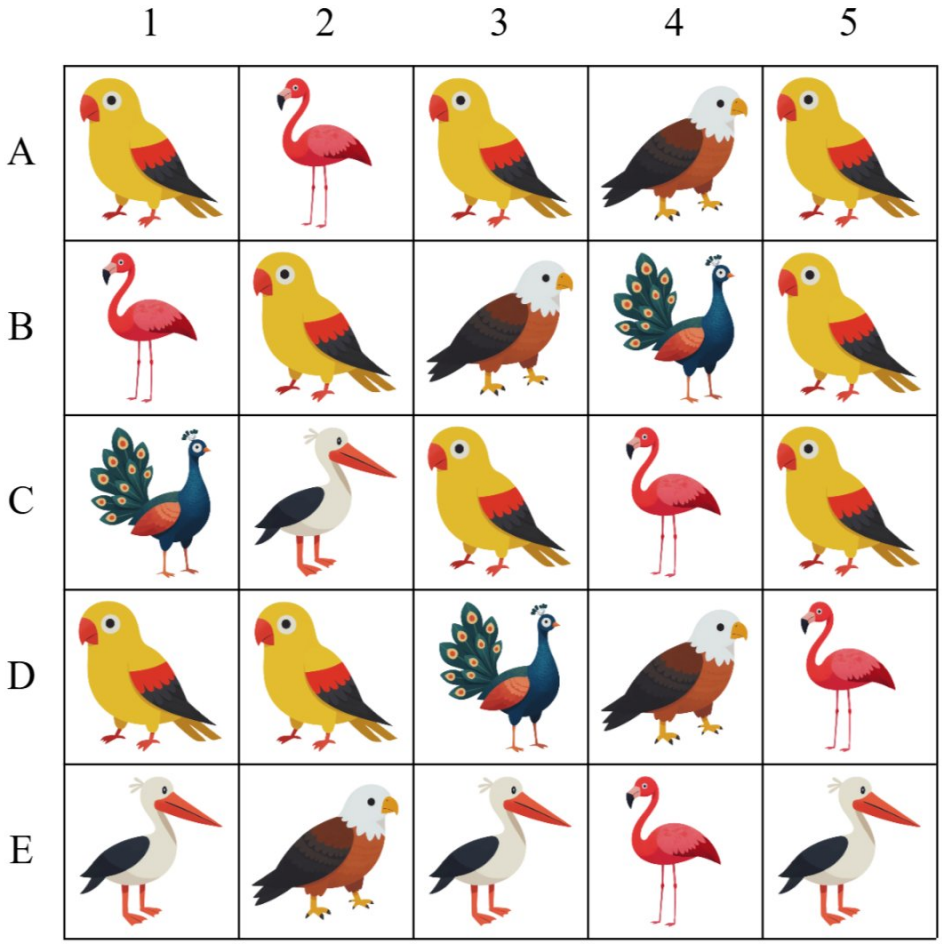

Start ved E1.
Flytt østover 2 ruter.
Flytt østover 1 rute.
Flytt nordover 1 rute.
Flytt sørover 1 rute Hvor er skatten?

Made with LessonCraftStudio.com