# Skattejakt

## Følg sporene og finn skatten!

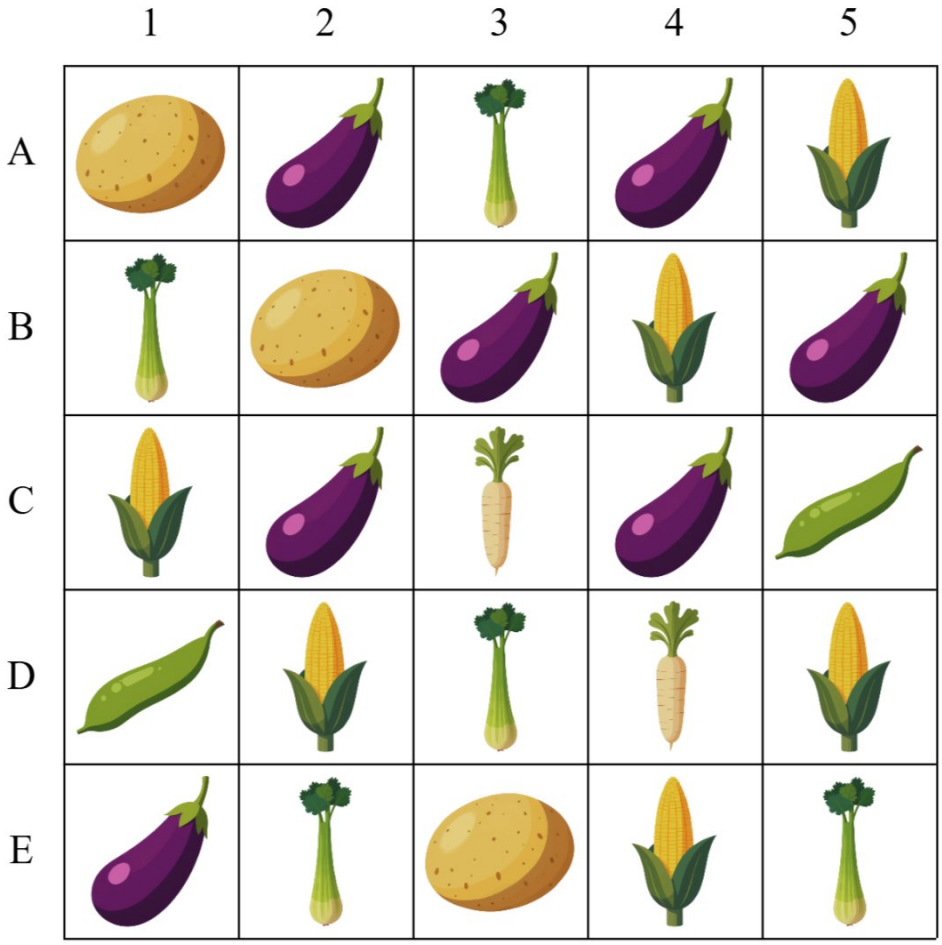

Start ved E3.
Flytt østover 2 ruter.
Flytt nordover 2 ruter.
Flytt nordover 2 ruter.
Flytt vestover 3 ruter Hvor er skatten?

Made with LessonCraftStudio.com