Skattejakt

Følg sporene og finn skatten!

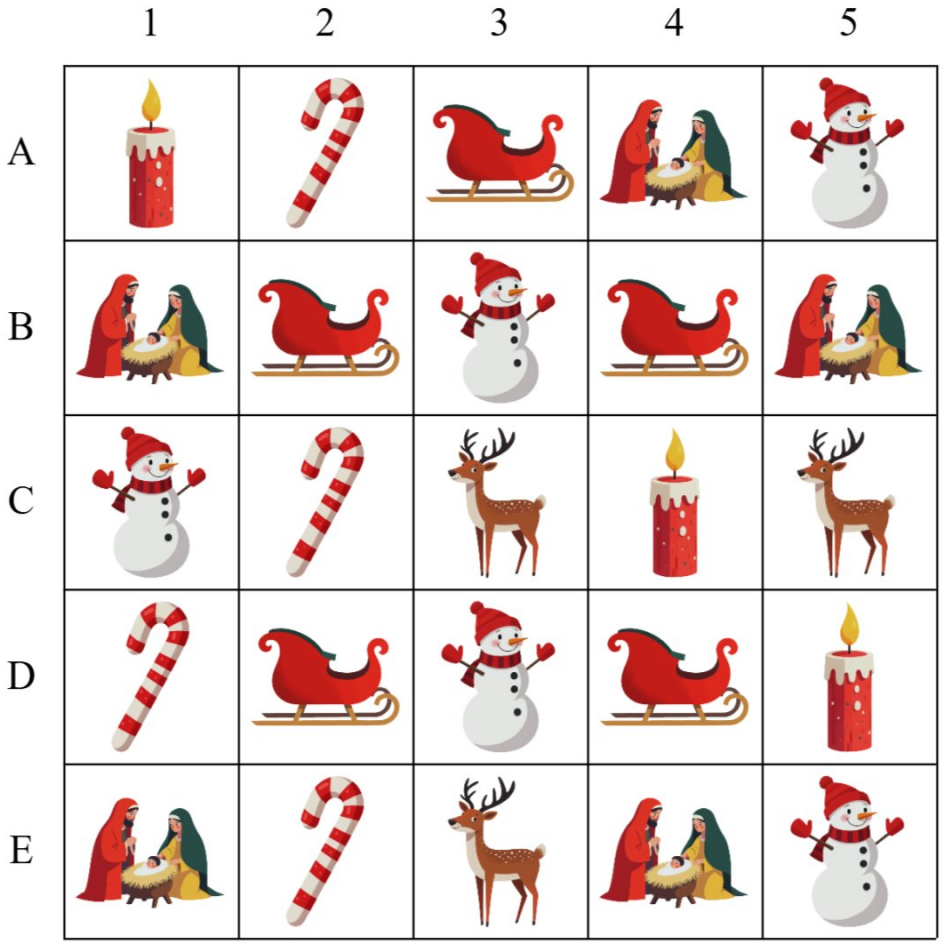

Start ved C5.
Flytt nordover 2 ruter.
Flytt vestover 3 ruter.
Flytt vestover 1 rute.
Flytt sørover 1 rute Hvor er skatten?

Made with LessonCraftStudio.com