# Skattejakt

## Følg sporene og finn skatten!

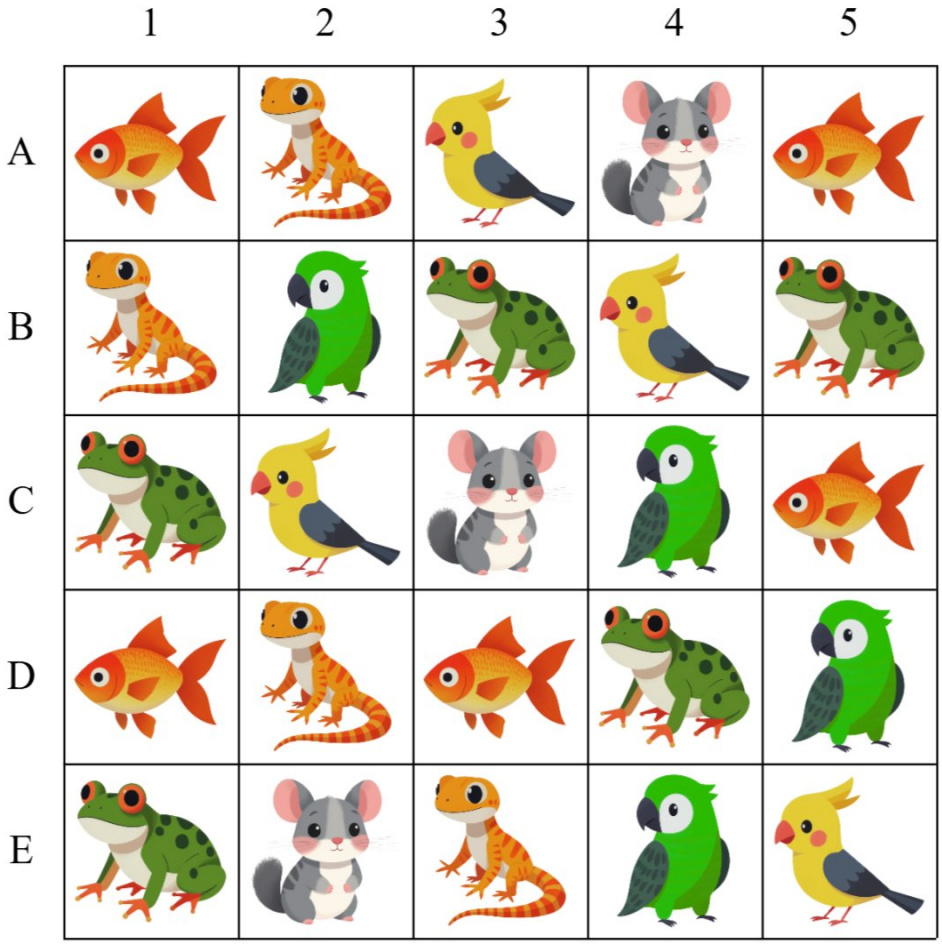

Start ved B4.
Flytt sørover 1 rute.
Flytt vestover 2 ruter.
Flytt vestover 1 rute.
Flytt østover 1 rute Hvor er skatten?

Made with LessonCraftStudio.com