Skattejakt

Følg sporene og finn skatten!

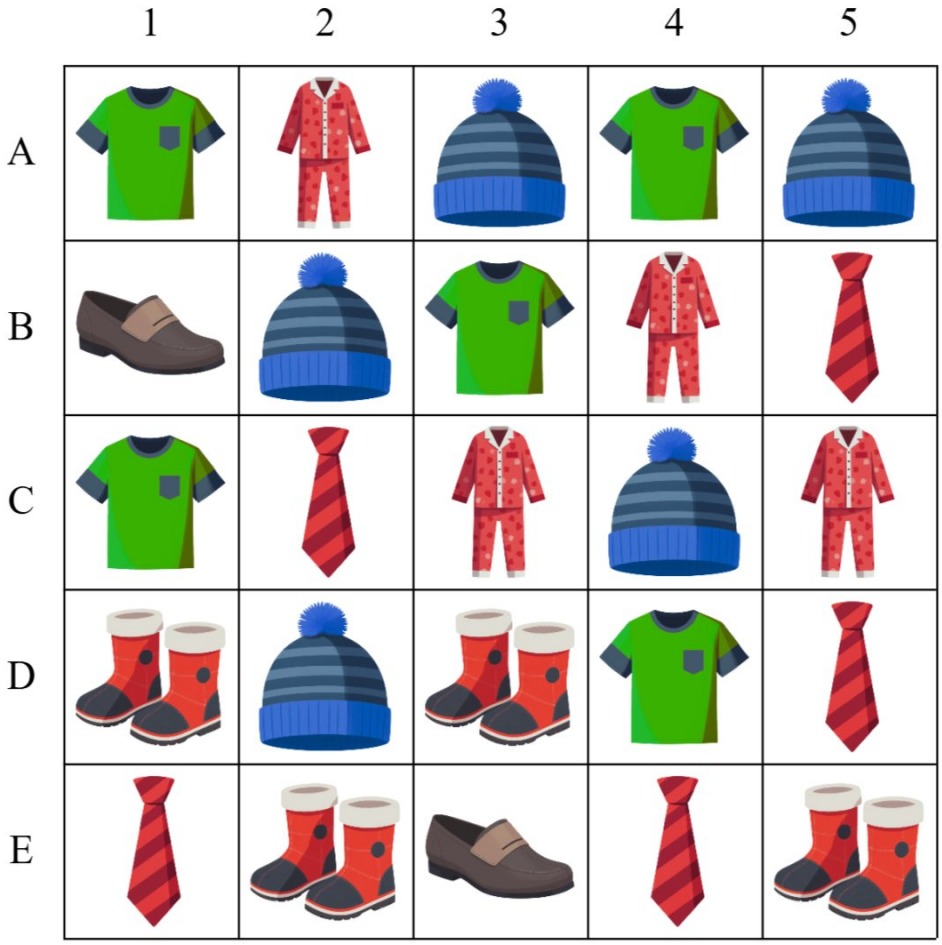

Start ved B4.
Flytt sørover 2 ruter.
Flytt vestover 2 ruter.
Flytt nordover 1 rute.
Flytt nordover 1 rute Hvor er skatten?

Made with LessonCraftStudio.com