Skattejakt

Følg sporene og finn skatten!

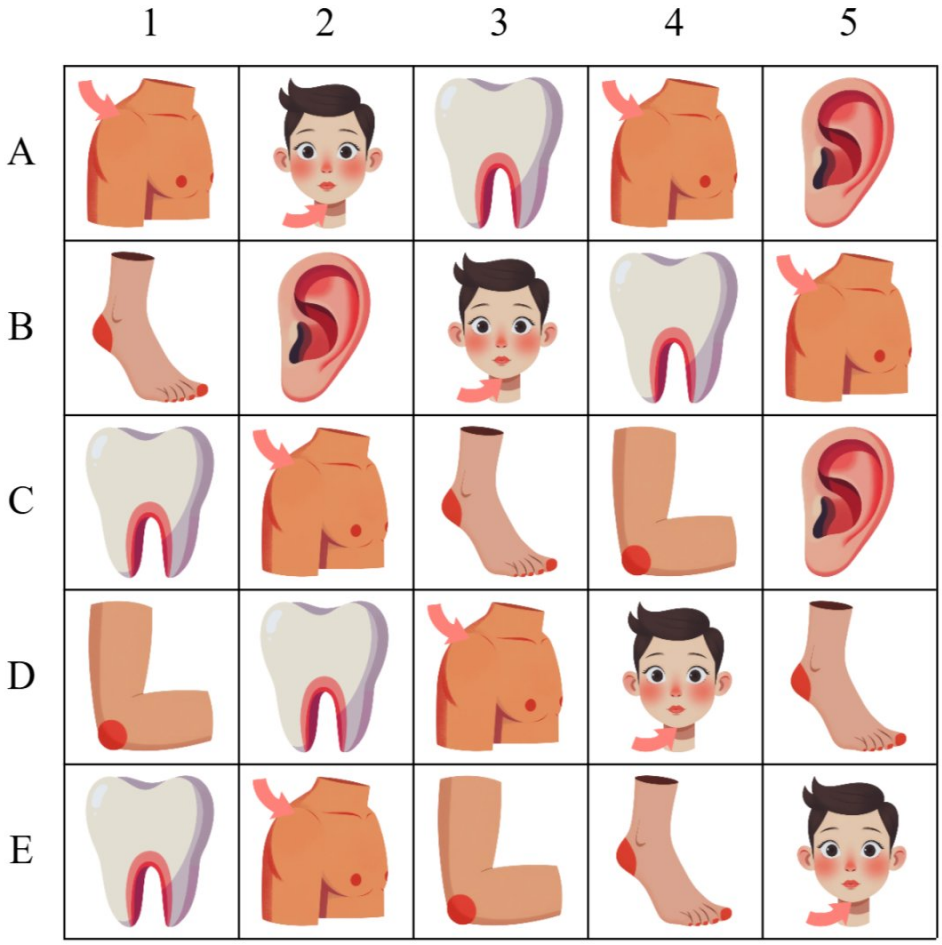

Start ved D2.
Flytt østover 3 ruter.
Flytt nordover 3 ruter.
Flytt vestover 3 ruter.
Flytt sørover 2 ruter Hvor er skatten?

Made with LessonCraftStudio.com