# Skattejakt

## Følg sporene og finn skatten!

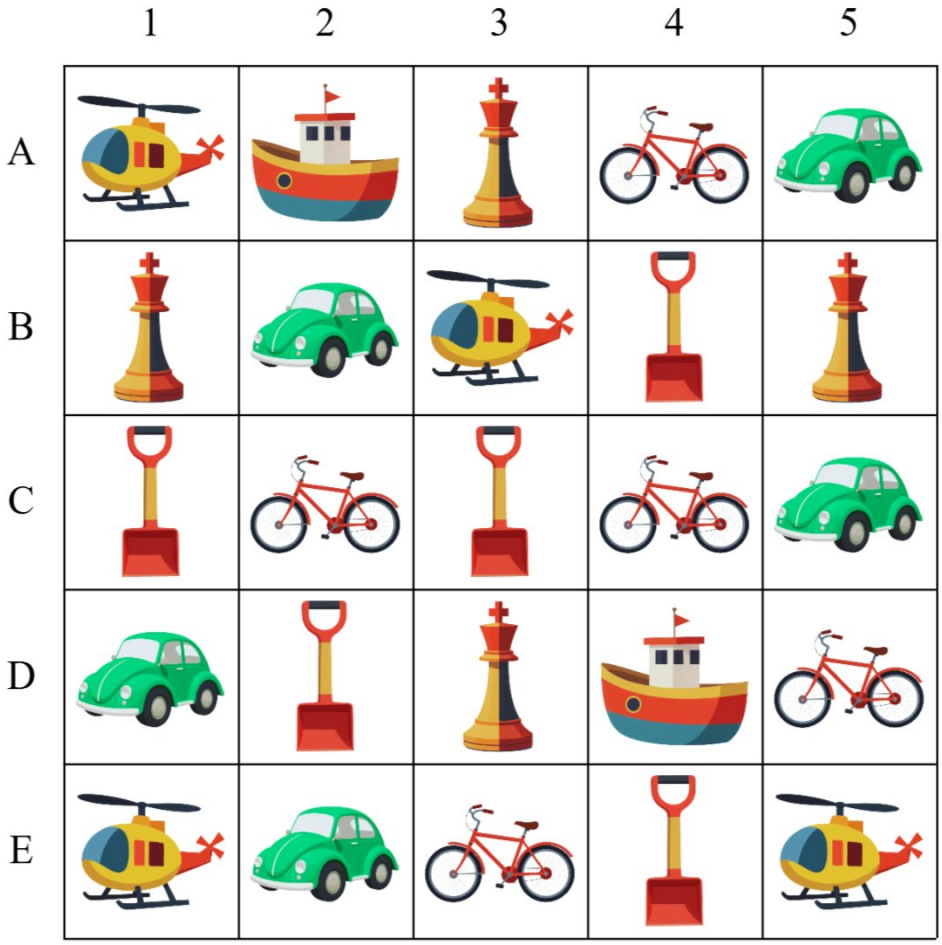

Start ved B5.
Flytt vestover 2 ruter.
Flytt vestover 2 ruter.
Flytt sørover 3 ruter.
Flytt østover 1 rute Hvor er skatten?

Made with LessonCraftStudio.com