# Skattejakt

## Følg sporene og finn skatten!

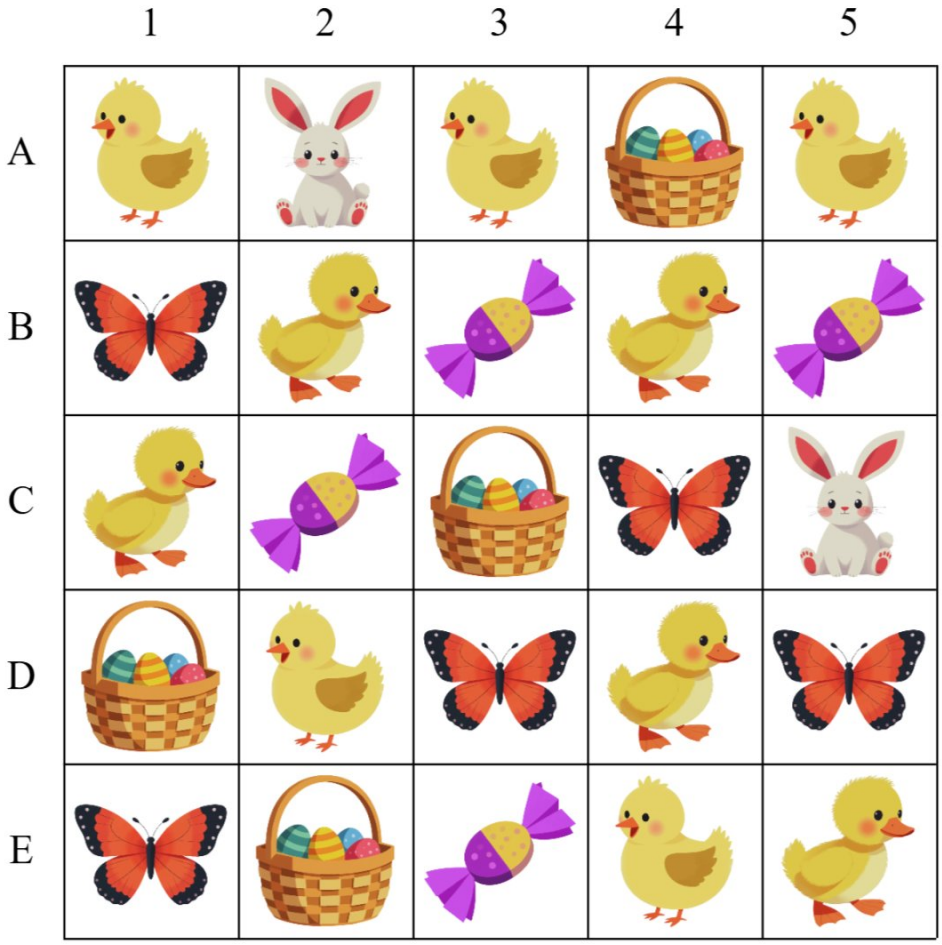

Start ved E5.
Flytt nordover 1 rute.
Flytt nordover 2 ruter.
Flytt sørover 1 rute.
Flytt sørover 2 ruter Hvor er skatten?

Made with LessonCraftStudio.com