Skattejakt

Følg sporene og finn skatten!

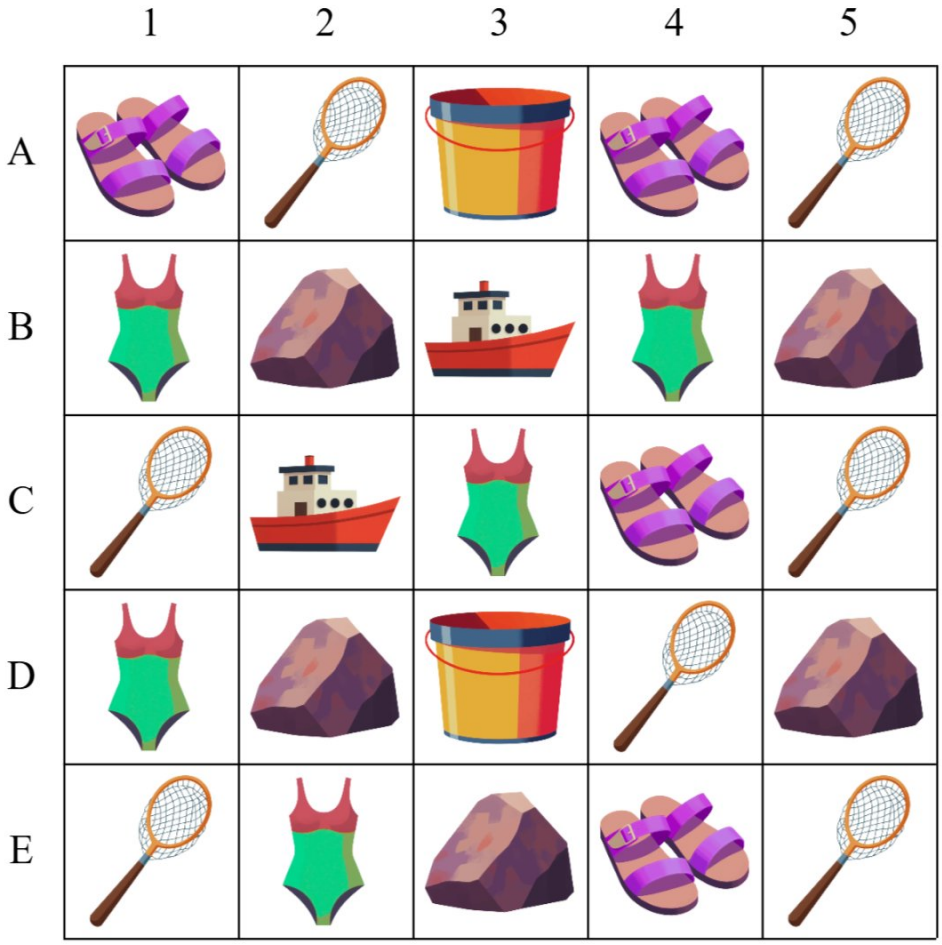

Start ved A4.
Flytt sørover 1 rute.
Flytt sørover 3 ruter.
Flytt nordover 3 ruter.
Flytt vestover 2 ruter Hvor er skatten?

Made with LessonCraftStudio.com