Skattejakt

Følg sporene og finn skatten!

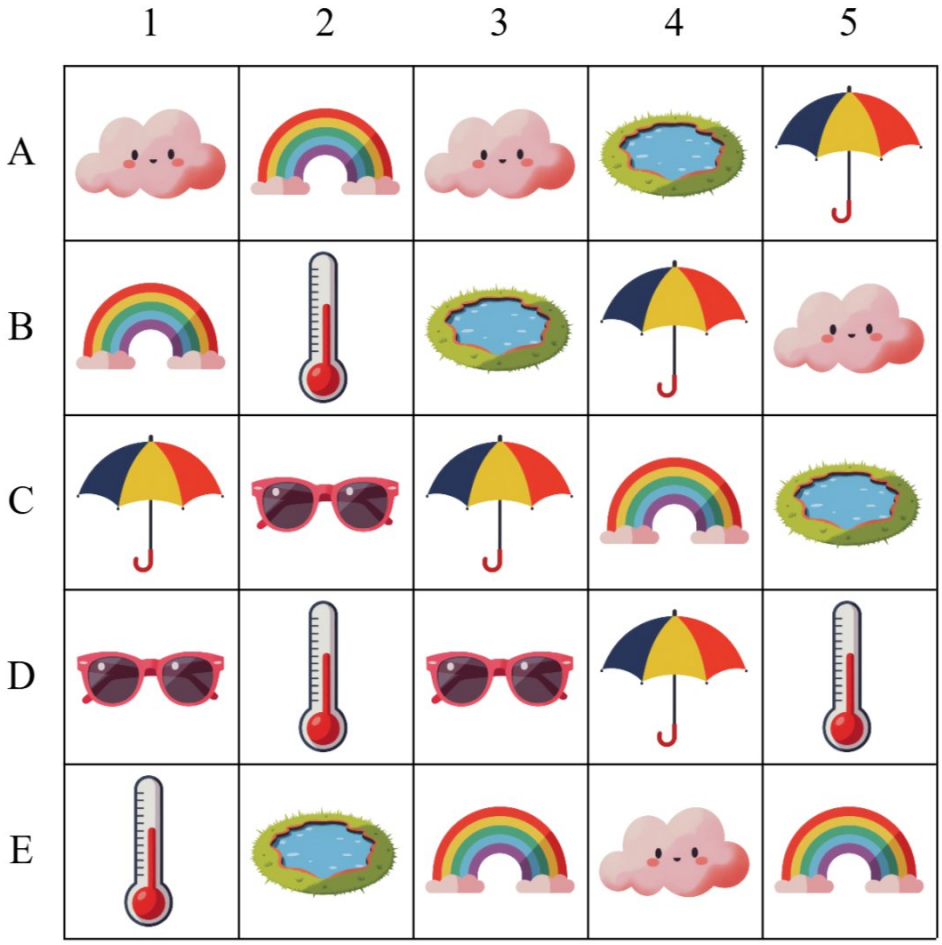

Start ved E1.
Flytt østover 3 ruter.
Flytt nordover 1 rute.
Flytt nordover 2 ruter.
Flytt sørover 3 ruter Hvor er skatten?

Made with LessonCraftStudio.com