Skattejakt

Følg sporene og finn skatten!

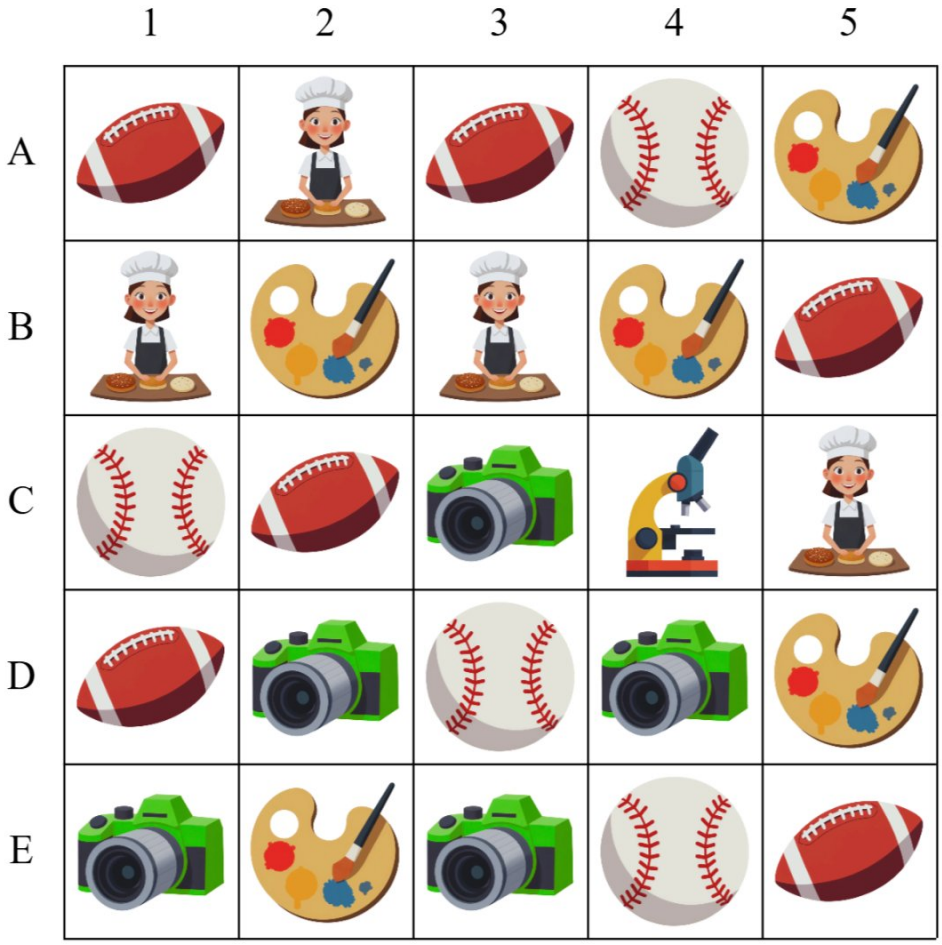

Start ved A1.
Flytt ned 3 ruter.
Flytt til høyre 3 ruter.
Flytt opp 3 ruter.
Flytt til venstre 3 ruter Hvor er skatten?

Made with LessonCraftStudio.com