Skattejakt

Følg sporene og finn skatten!

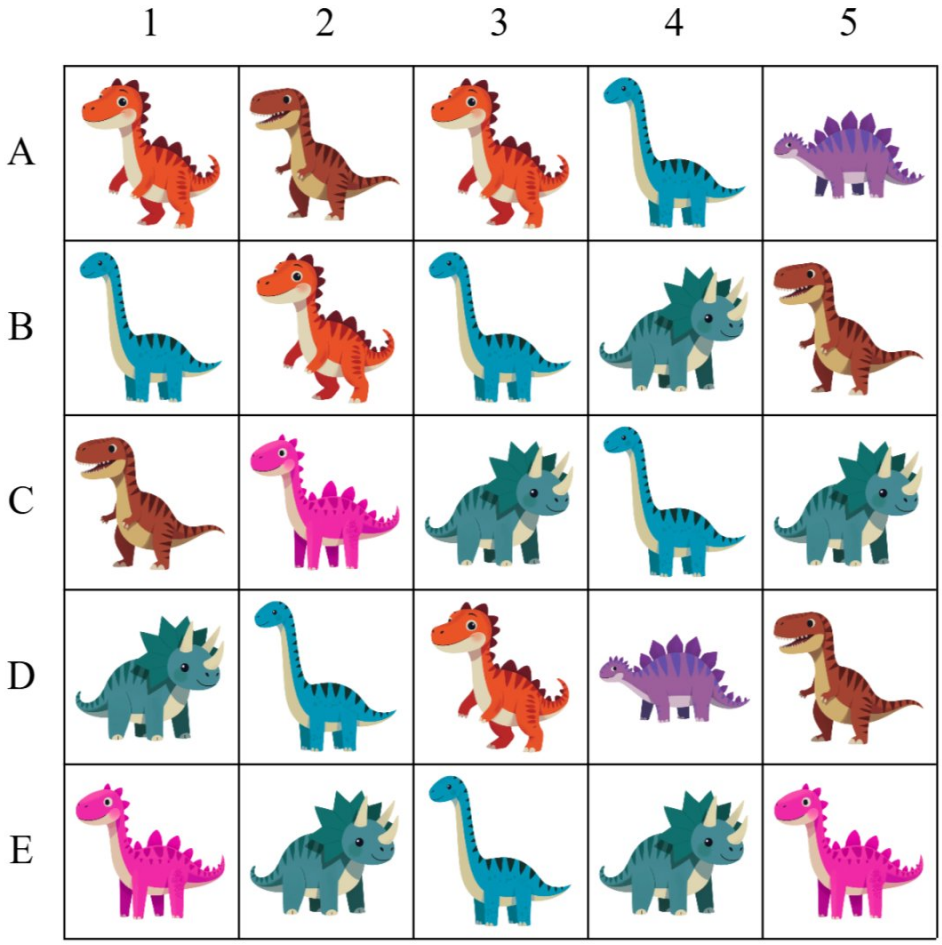

Start ved A2.
Flytt til høyre 2 ruter.
Flytt til høyre 1 rute.
Flytt til venstre 3 ruter.
Flytt til høyre 1 rute Hvor er skatten?

Made with LessonCraftStudio.com