Skattejakt

Følg sporene og finn skatten!

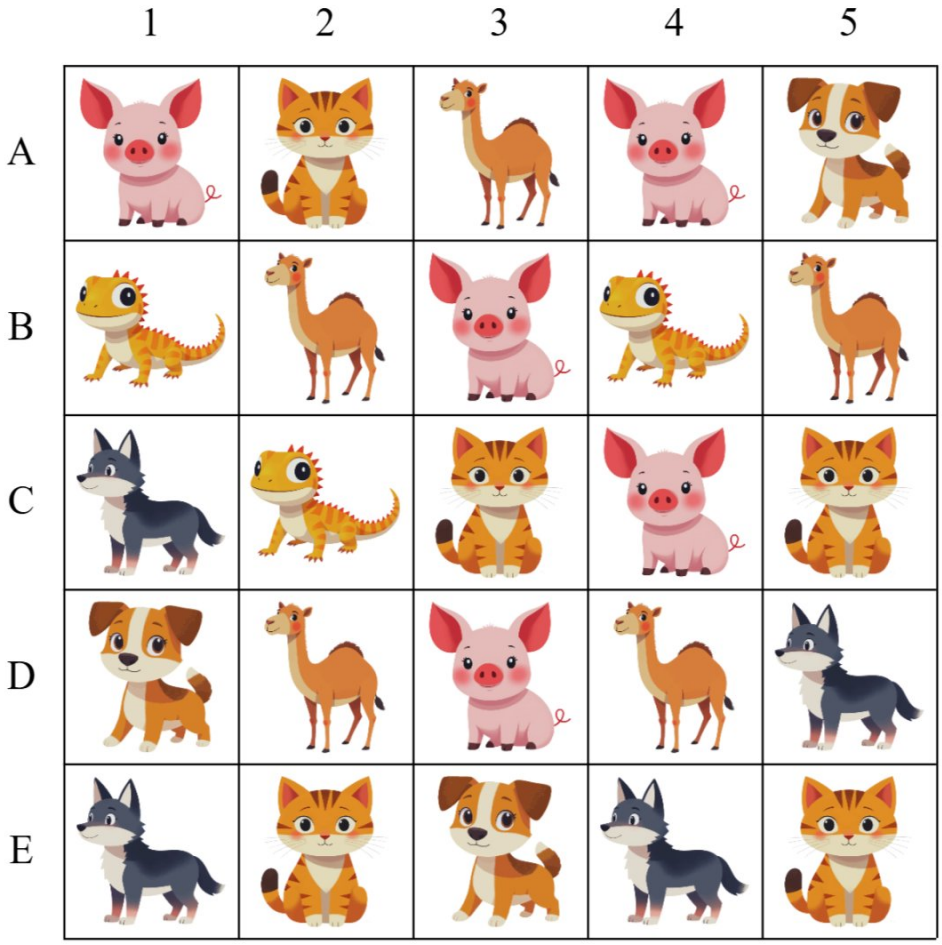

Start ved E1.
Flytt opp 3 ruter.
Flytt ned 3 ruter.
Flytt til høyre 3 ruter.
Flytt til høyre 1 rute Hvor er skatten?

Made with LessonCraftStudio.com