Skattejakt

Følg sporene og finn skatten!

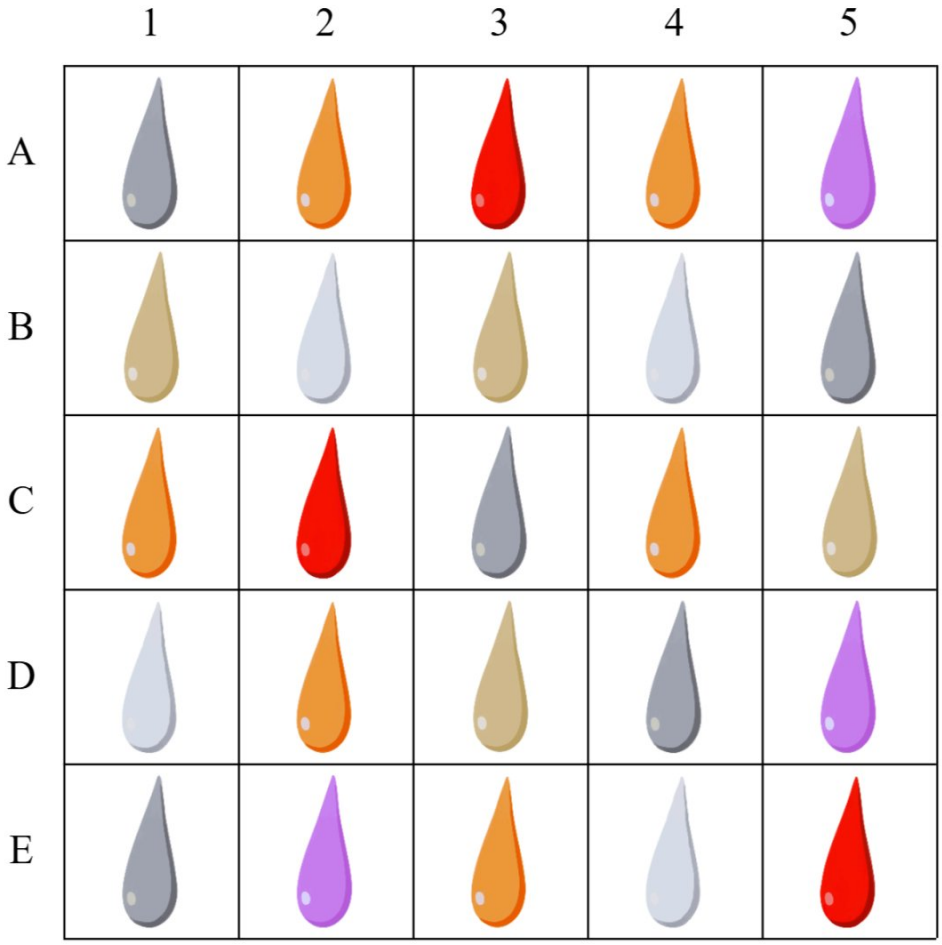

Start ved D1.
Flytt til høyre 3 ruter.
Flytt opp 1 rute.
Flytt opp 1 rute.
Flytt opp 1 rute Hvor er skatten?

Made with LessonCraftStudio.com