Skattejakt

Følg sporene og finn skatten!

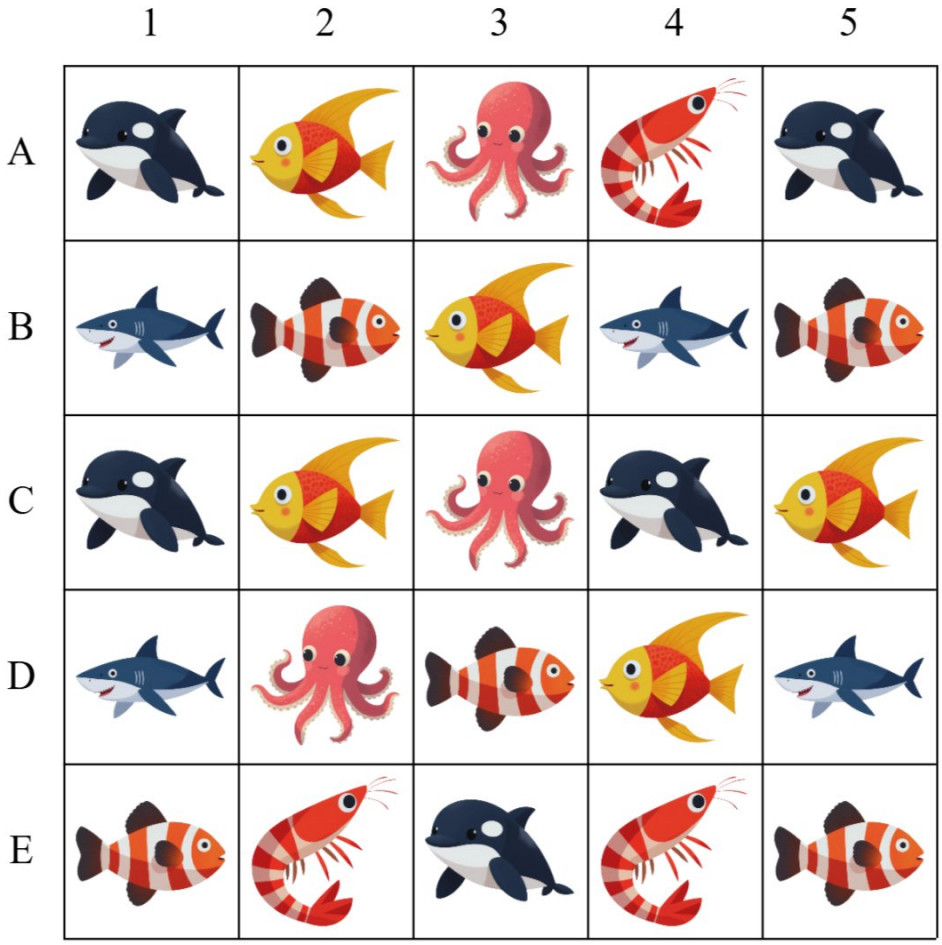

Start ved A1.
Flytt ned 1 rute.
Flytt ned 1 rute.
Flytt til høyre 1 rute.
Flytt ned 2 ruter Hvor er skatten?

Made with LessonCraftStudio.com