Skattejakt

Følg sporene og finn skatten!

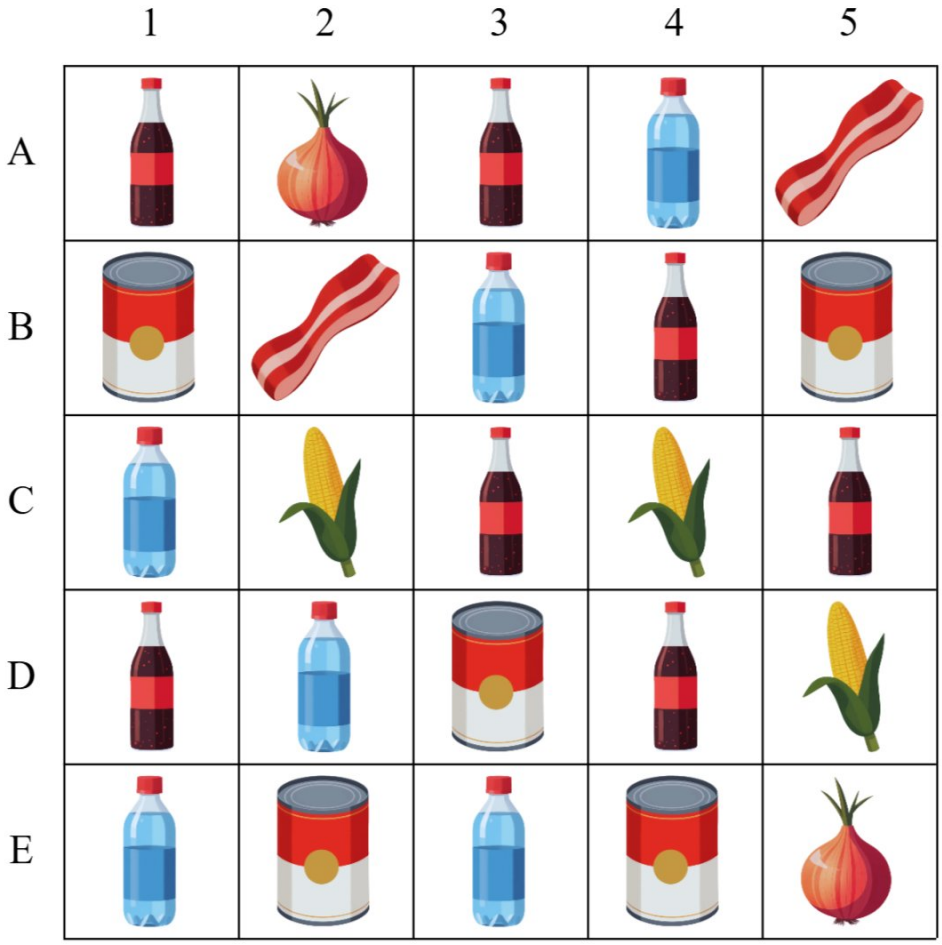

Start ved C3.
Flytt opp 1 rute.
Flytt til høyre 1 rute.
Flytt opp 1 rute.
Flytt ned 3 ruter Hvor er skatten?

Made with LessonCraftStudio.com