Skattejakt

Følg sporene og finn skatten!

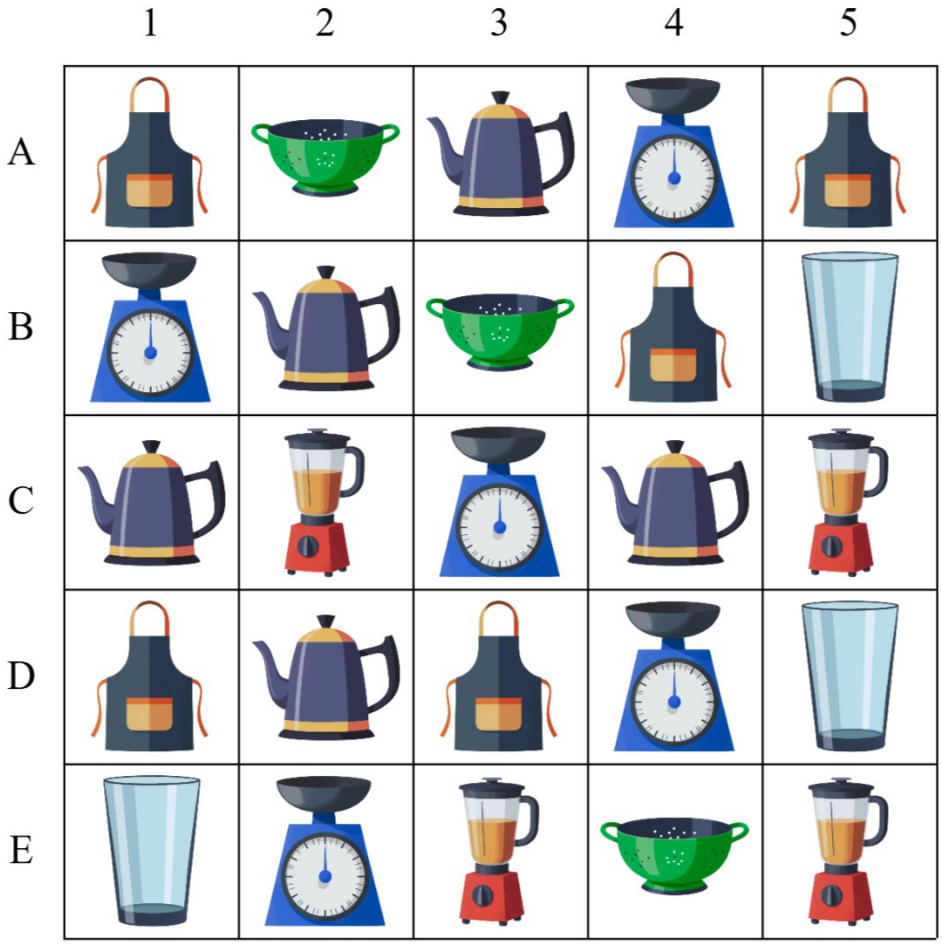

Start ved E2.
Flytt til høyre 1 rute.
Flytt til venstre 2 ruter.
Flytt opp 2 ruter.
Flytt ned 2 ruter Hvor er skatten?

Made with LessonCraftStudio.com