Skattejakt

Følg sporene og finn skatten!

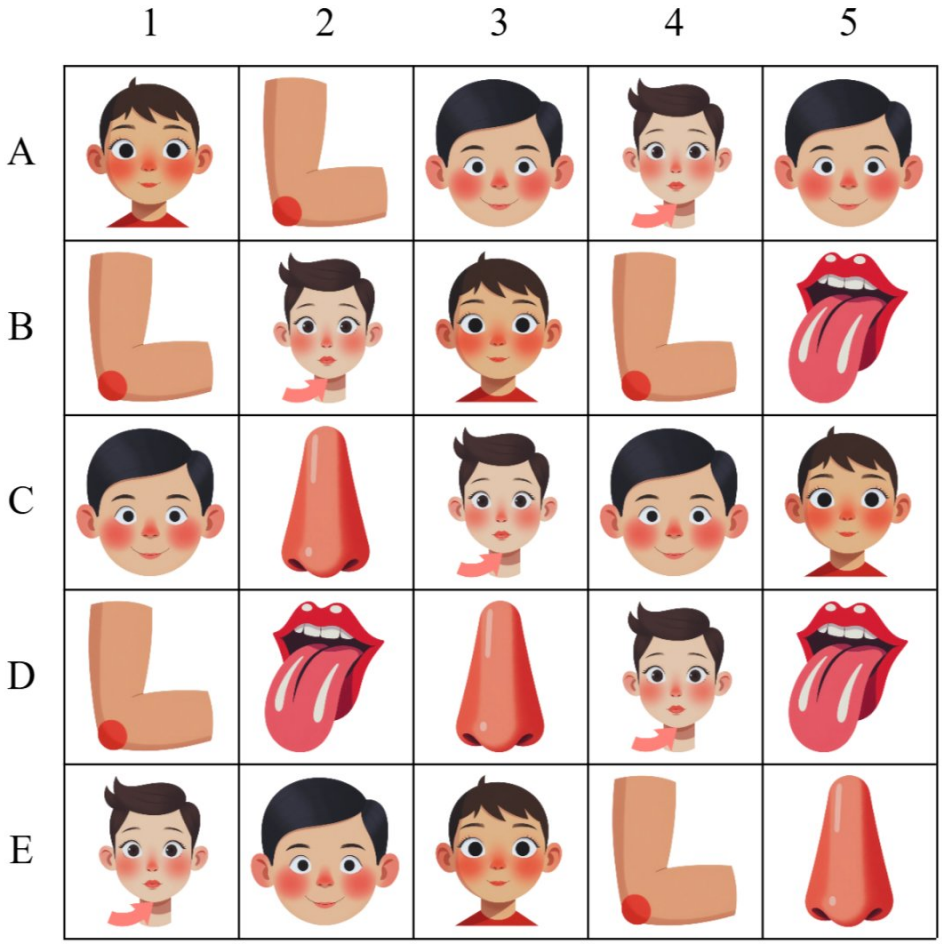

Start ved B3.
Flytt til høyre 2 ruter.
Flytt ned 2 ruter.
Flytt opp 2 ruter.
Flytt til venstre 2 ruter Hvor er skatten?

Made with LessonCraftStudio.com