Skattejakt

Følg sporene og finn skatten!

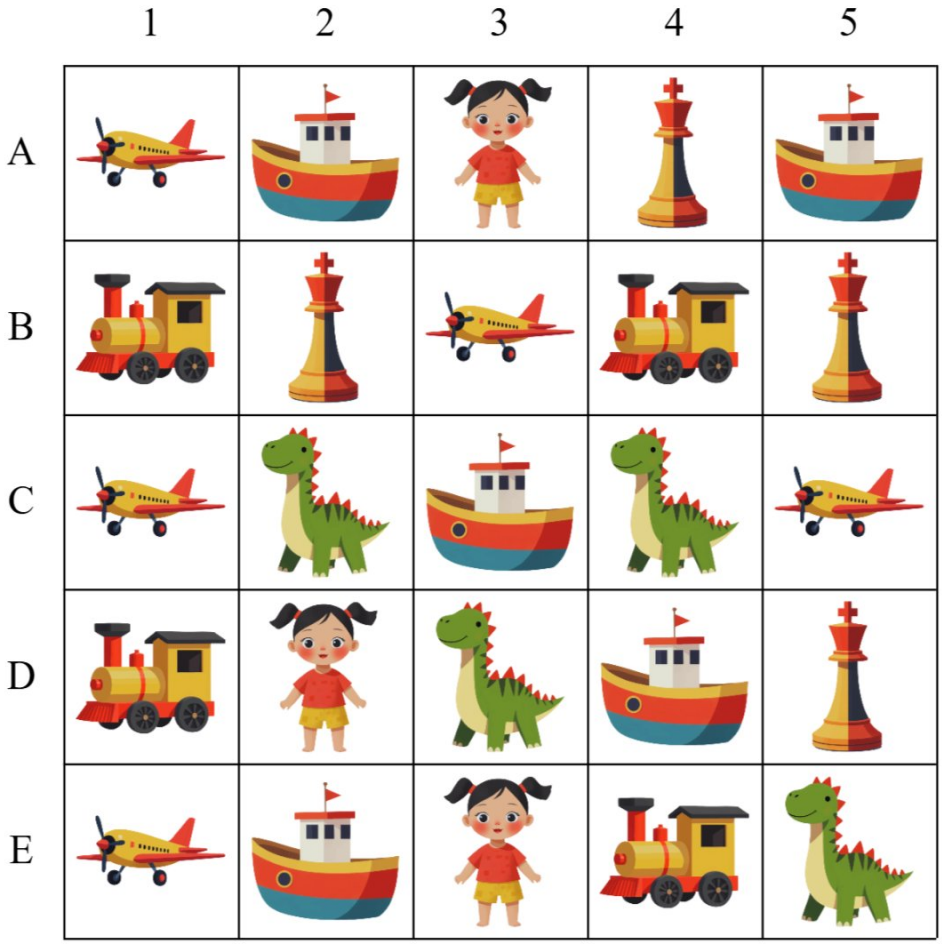

Start ved E2.
Flytt til høyre 2 ruter.
Flytt til venstre 1 rute.
Flytt opp 1 rute.
Flytt opp 2 ruter Hvor er skatten?

Made with LessonCraftStudio.com