Skattejakt

Følg sporene og finn skatten!

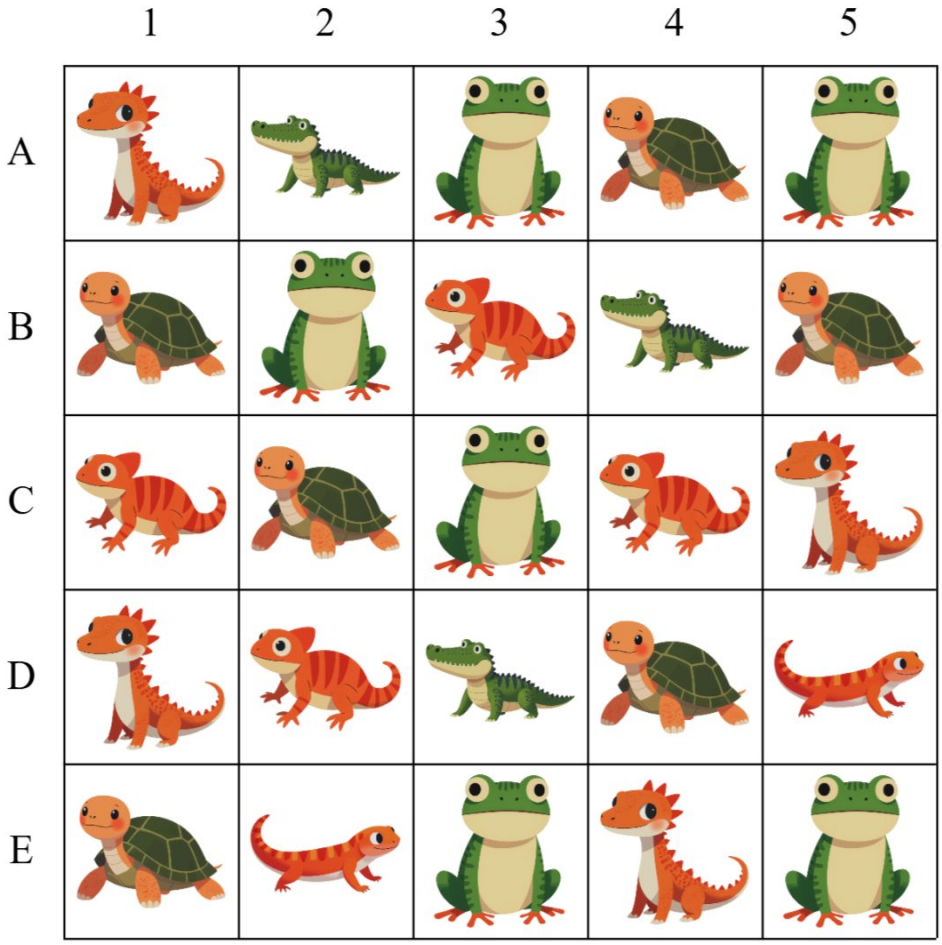

Start ved A5.
Flytt ned 2 ruter.
Flytt til venstre 3 ruter.
Flytt opp 1 rute.
Flytt ned 3 ruter Hvor er skatten?

Made with LessonCraftStudio.com