Skattejakt

Følg sporene og finn skatten!

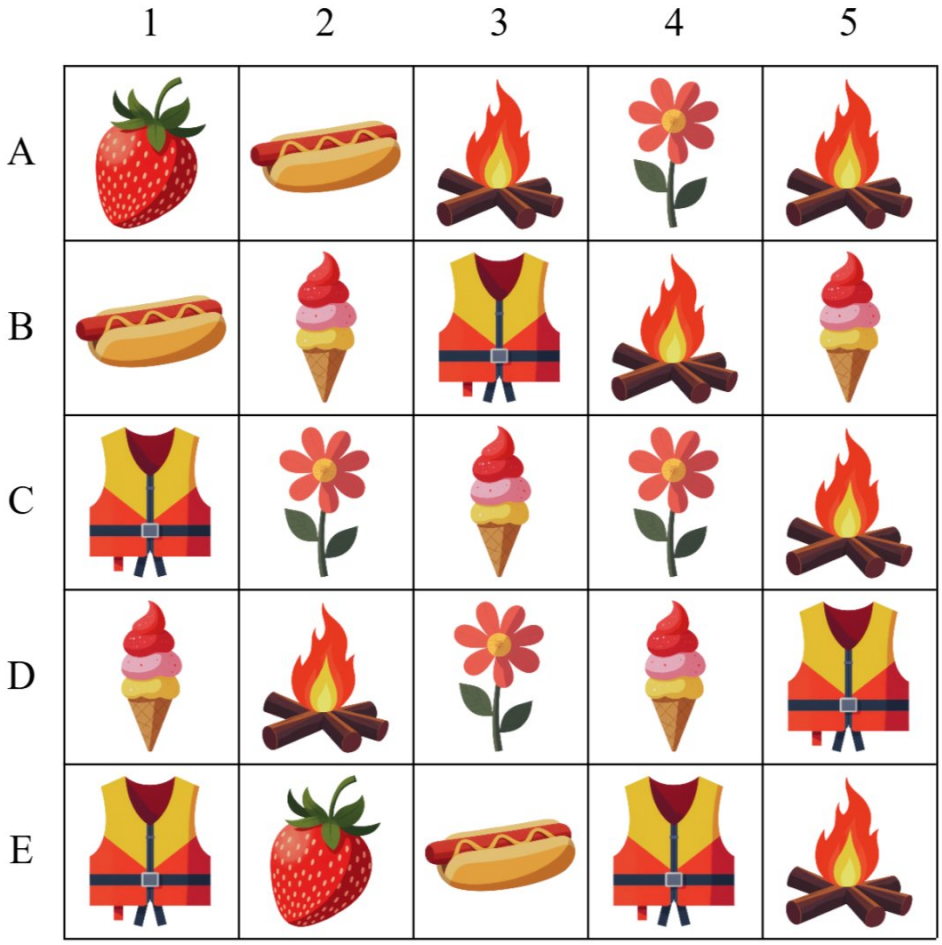

Start ved C2.
Flytt ned 1 rute.
Flytt opp 1 rute.
Flytt til høyre 1 rute.
Flytt til venstre 2 ruter Hvor er skatten?

Made with LessonCraftStudio.com