Skattejakt

Følg sporene og finn skatten!

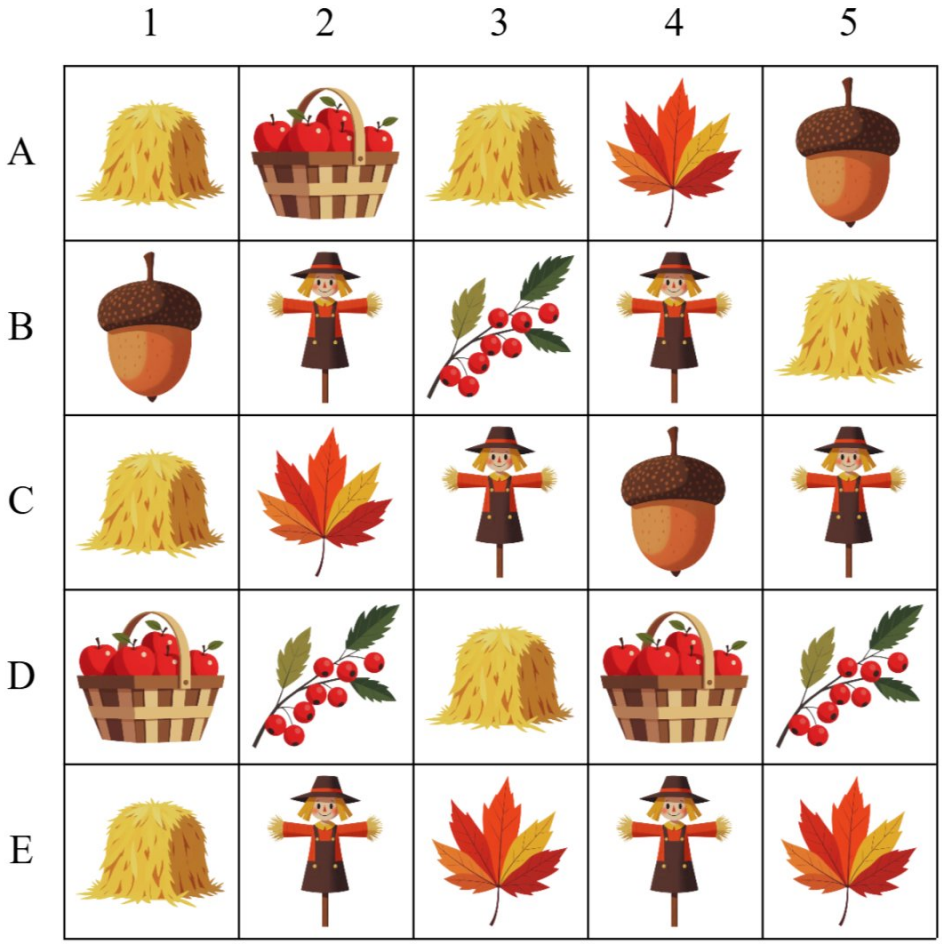

Start ved E3.
Flytt opp 3 ruter.
Flytt ned 3 ruter.
Flytt opp 3 ruter.
Flytt ned 3 ruter Hvor er skatten?

Made with LessonCraftStudio.com