Skattejakt

Følg sporene og finn skatten!

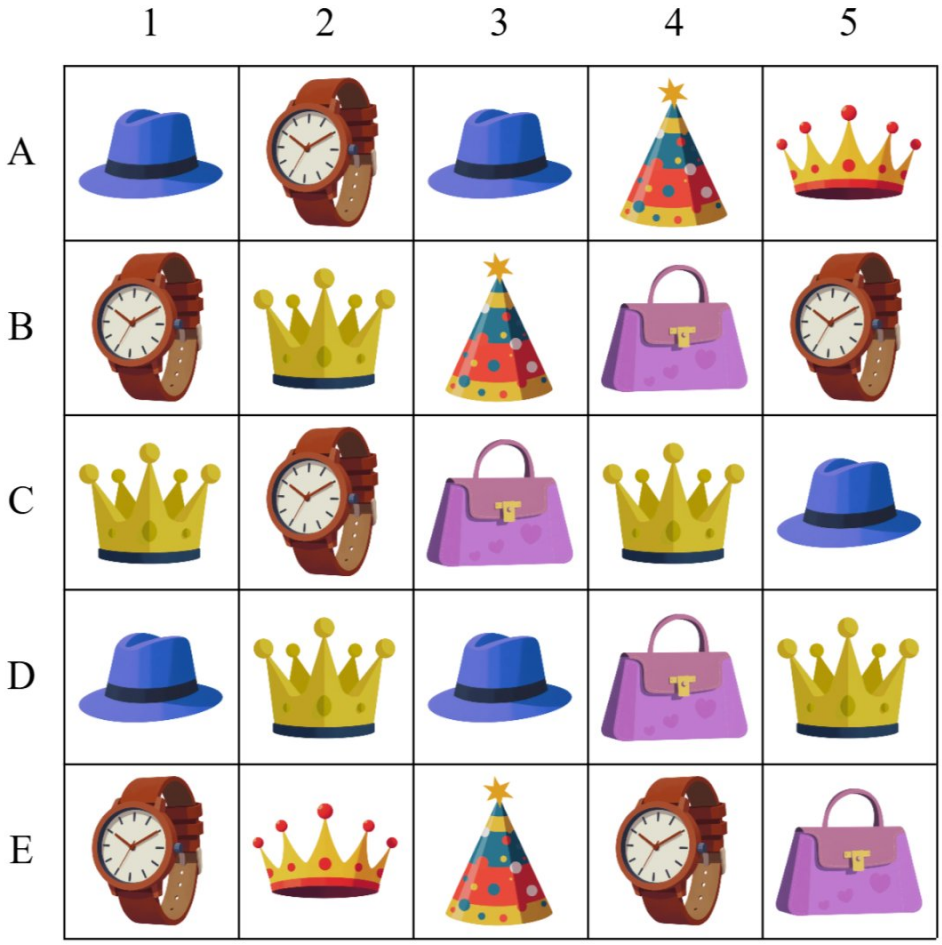

Start ved B2.
Flytt ned 1 rute.
Flytt til venstre 1 rute.
Flytt ned 2 ruter.
Flytt opp 3 ruter Hvor er skatten?

Made with LessonCraftStudio.com