Skattejakt

Følg sporene og finn skatten!

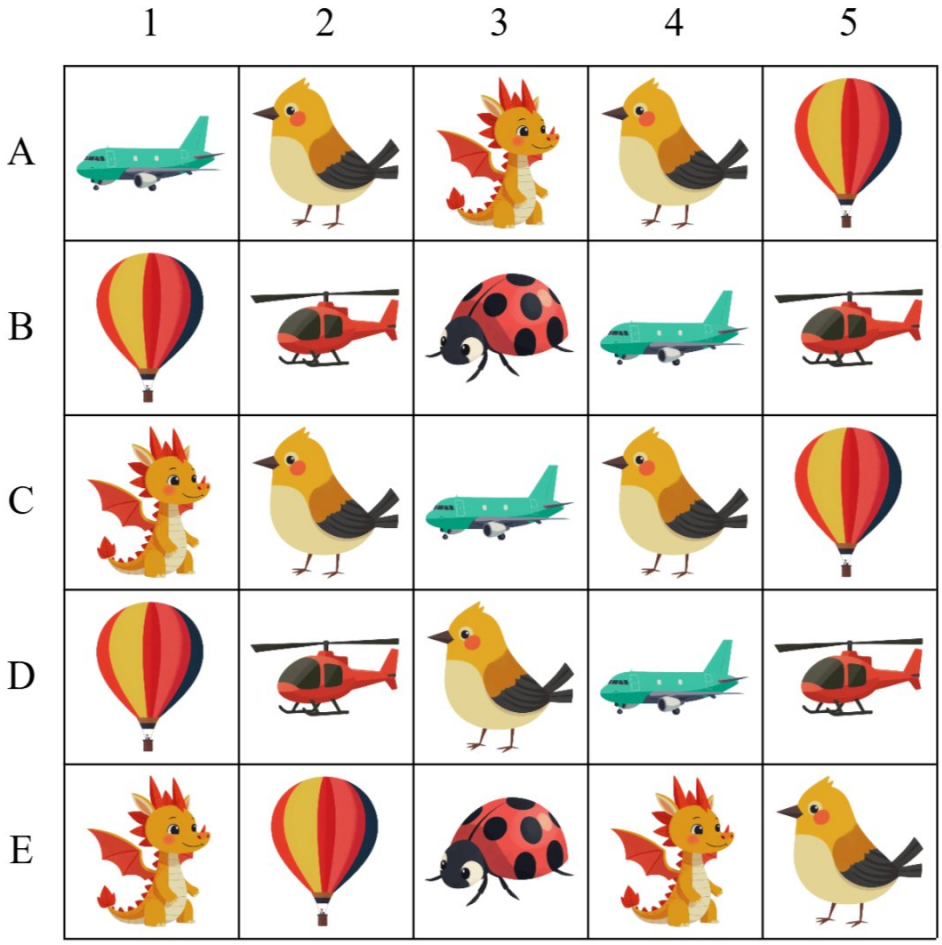

Start ved C5.
Flytt opp 2 ruter.
Flytt ned 3 ruter.
Flytt til venstre 3 ruter.
Flytt opp 2 ruter Hvor er skatten?

Made with LessonCraftStudio.com