Skattejakt

Følg sporene og finn skatten!

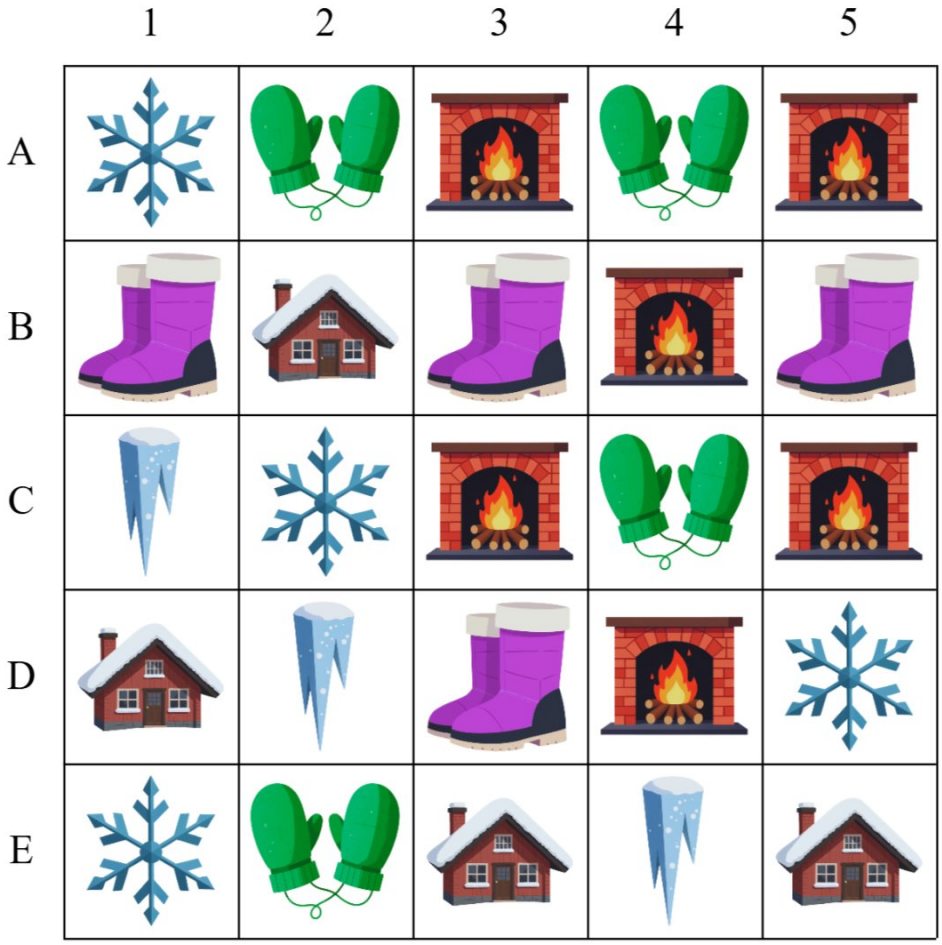

Start ved E3.
Flytt til høyre 1 rute.
Flytt opp 2 ruter.
Flytt opp 1 rute.
Flytt opp 1 rute Hvor er skatten?

Made with LessonCraftStudio.com