Maior, menor ou igual?

Nome: _____ Data: _____

Compare os dois grupos. Circule o símbolo certo.

1

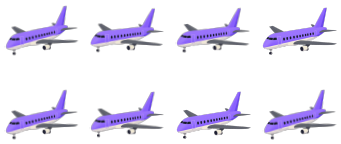

> = <

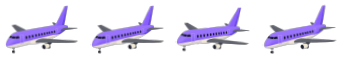

2

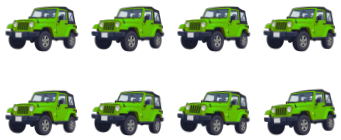

> = <

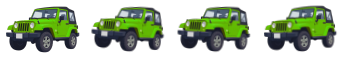

3

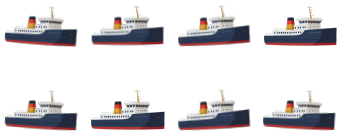

= < >

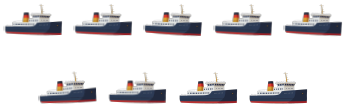

4

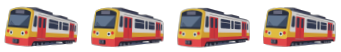

< = >

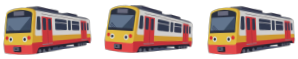