Some as figuras

Nome: _____ Data: _____

Conte os dois grupos. Escreva quantos há no total.

1

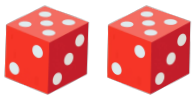 + 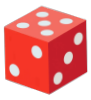 = ☐

2

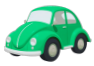 + 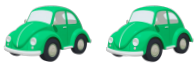 = ☐

3

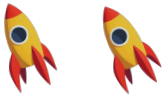 + 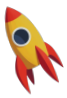 = ☐

4

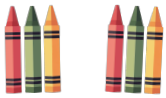 + 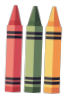 = ☐

5

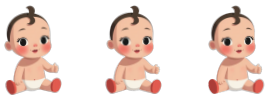 + 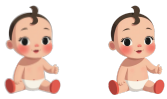 = ☐