Quanto tempo passou?

Nome: _____ Data: _____

Compare os dois relógios. Escreva quantas horas passaram.

1

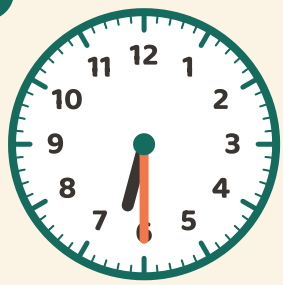

→

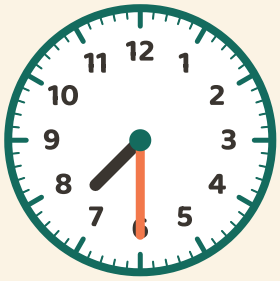

2

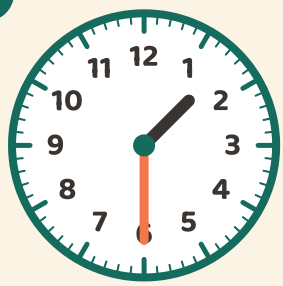

→

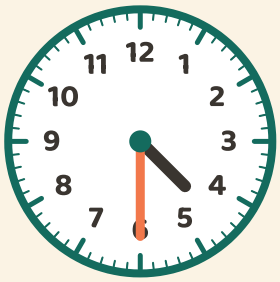

3

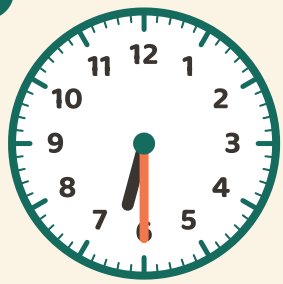

→

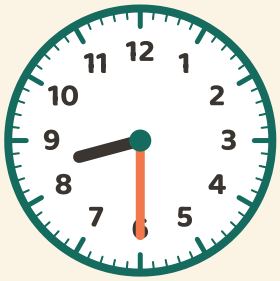

4

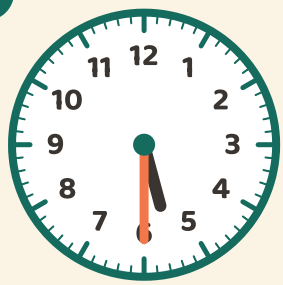

→

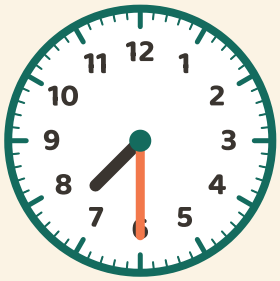