Färglägg delen

Namn: _____ Datum: _____

Måla rätt antal delar för att visa varje del.

1

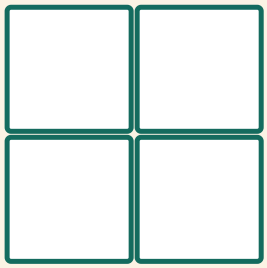

$\frac{1}{4}$ →

2

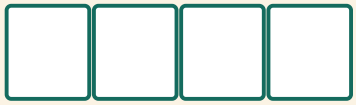

$\frac{3}{4}$ →

3

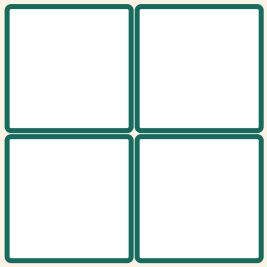

$\frac{2}{4}$ →

4

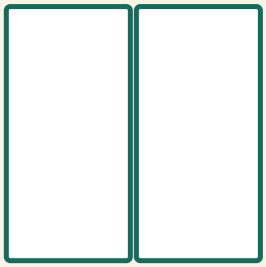

$\frac{1}{2}$ →