Färglägg delen

Namn: _____ Datum: _____

Måla rätt antal delar för att visa varje del.

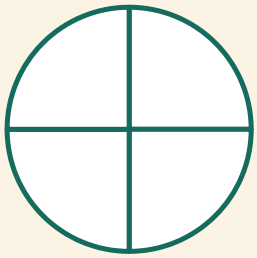

1

$\frac{2}{4}$ →

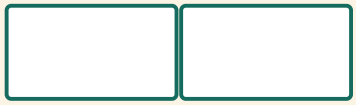

2

$\frac{1}{2}$ →

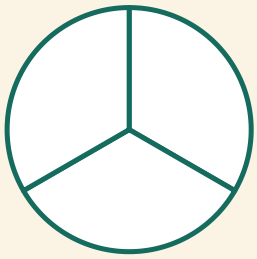

3

$\frac{1}{3}$ →

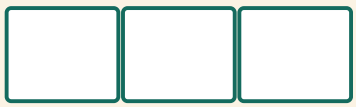

4

$\frac{2}{3}$ →