Hitta det hela

Namn: _____ Datum: _____

Den lilla stapeln är en del. Ringa in stapeln som visar det HELA.

1

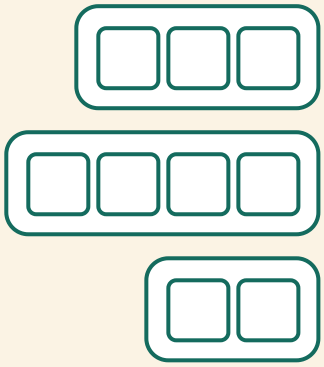

$\frac{1}{3}$

2

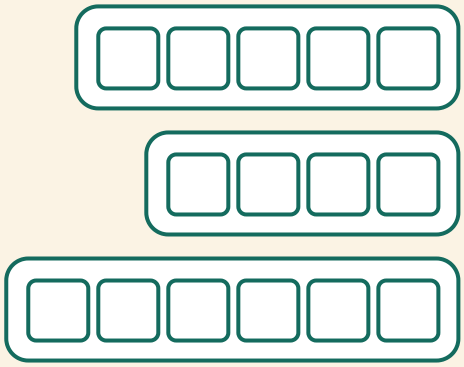

$\frac{1}{5}$

3

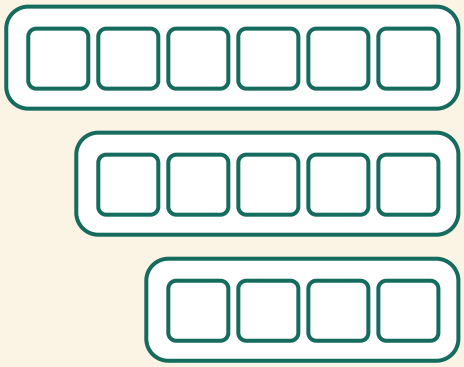

$\frac{1}{5}$