Addera bilderna

Namn: _____ Datum: _____

Räkna båda grupperna. Skriv hur många det är tillsammans.

1

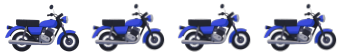 + 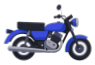 = ☐

2

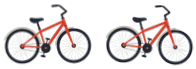 + 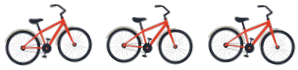 = ☐

3

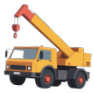 + 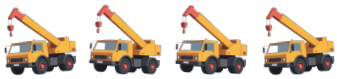 = ☐

4

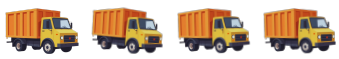 + 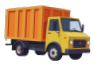 = ☐

5

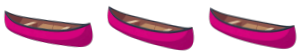 + 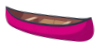 = ☐