Skattjakt

Följ ledtrådarna och hitta skatten!

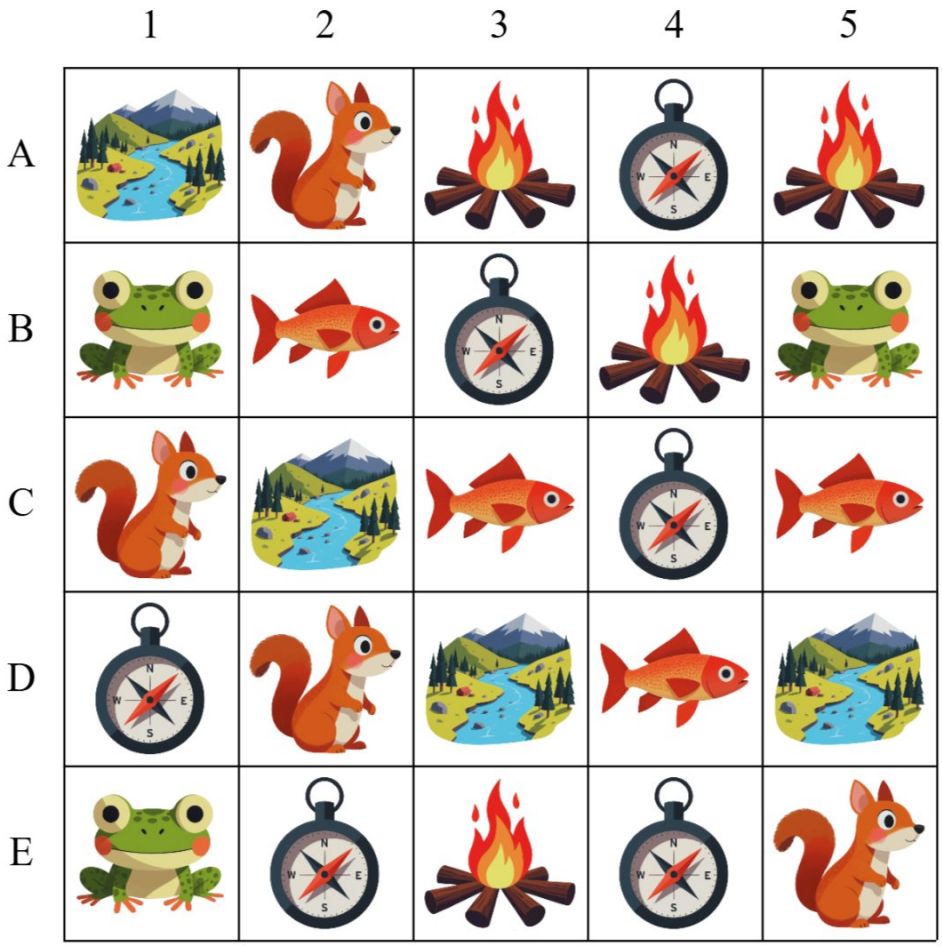

Börja vid B2.
Flytta nedåt 2 rutor.
Flytta åt höger 2 rutor.
Flytta åt vänster 2 rutor.
Flytta nedåt 1 ruta Var är skatten?

Made with LessonCraftStudio.com