Skattjakt

Följ ledtrådarna och hitta skatten!

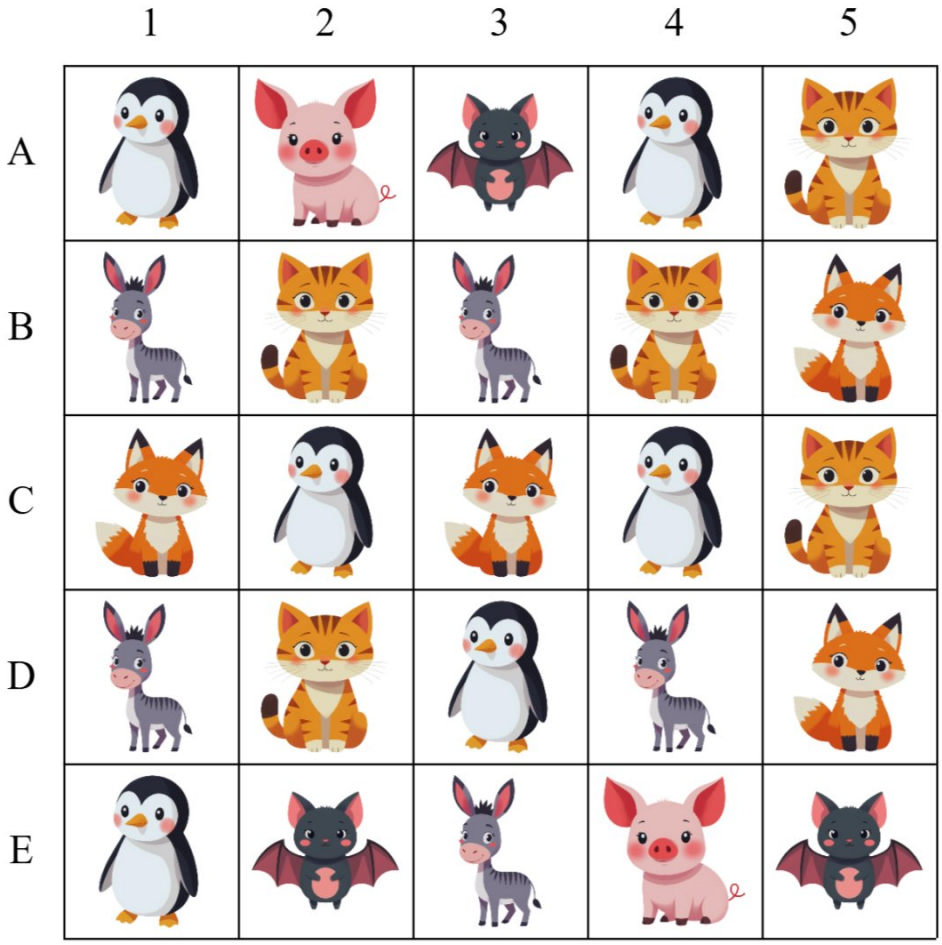

Börja vid C5.
Flytta uppåt 1 ruta.
Flytta nedåt 1 ruta.
Flytta åt vänster 2 rutor.
Flytta nedåt 2 rutor Var är skatten?

Made with LessonCraftStudio.com