Skattjakt

Följ ledtrådarna och hitta skatten!

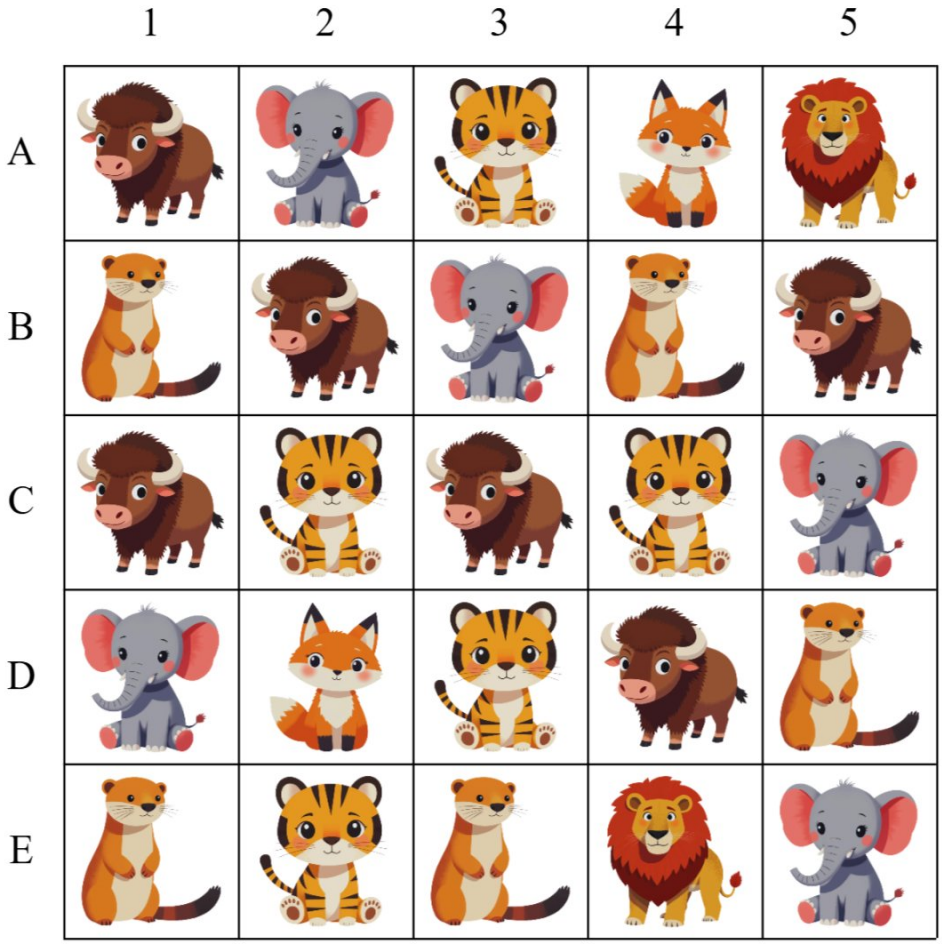

Börja vid E5.
Flytta uppåt 2 rutor.
Flytta nedåt 2 rutor.
Flytta uppåt 2 rutor.
Flytta uppåt 1 ruta Var är skatten?

Made with LessonCraftStudio.com