Skattjakt

Följ ledtrådarna och hitta skatten!

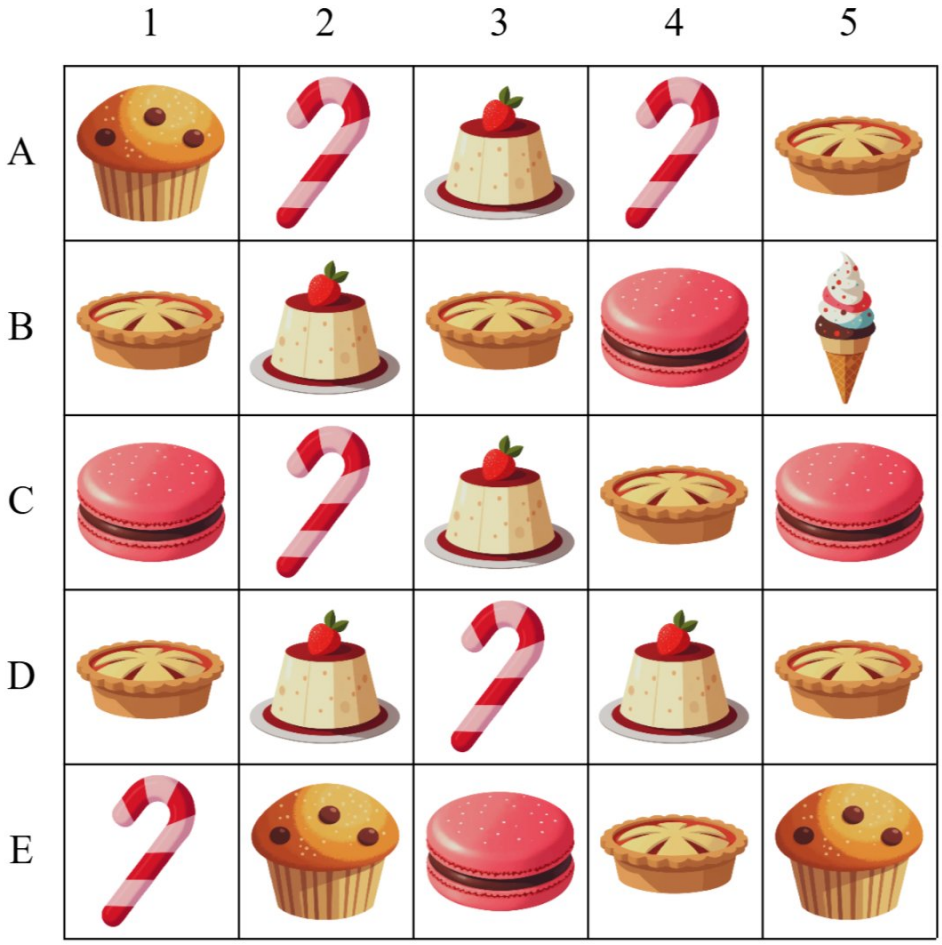

Börja vid B3.
Flytta nedåt 3 rutor.
Flytta uppåt 2 rutor.
Flytta uppåt 2 rutor.
Flytta nedåt 2 rutor Var är skatten?

Made with LessonCraftStudio.com