# Skattjakt

## Följ ledtrådarna och hitta skatten!

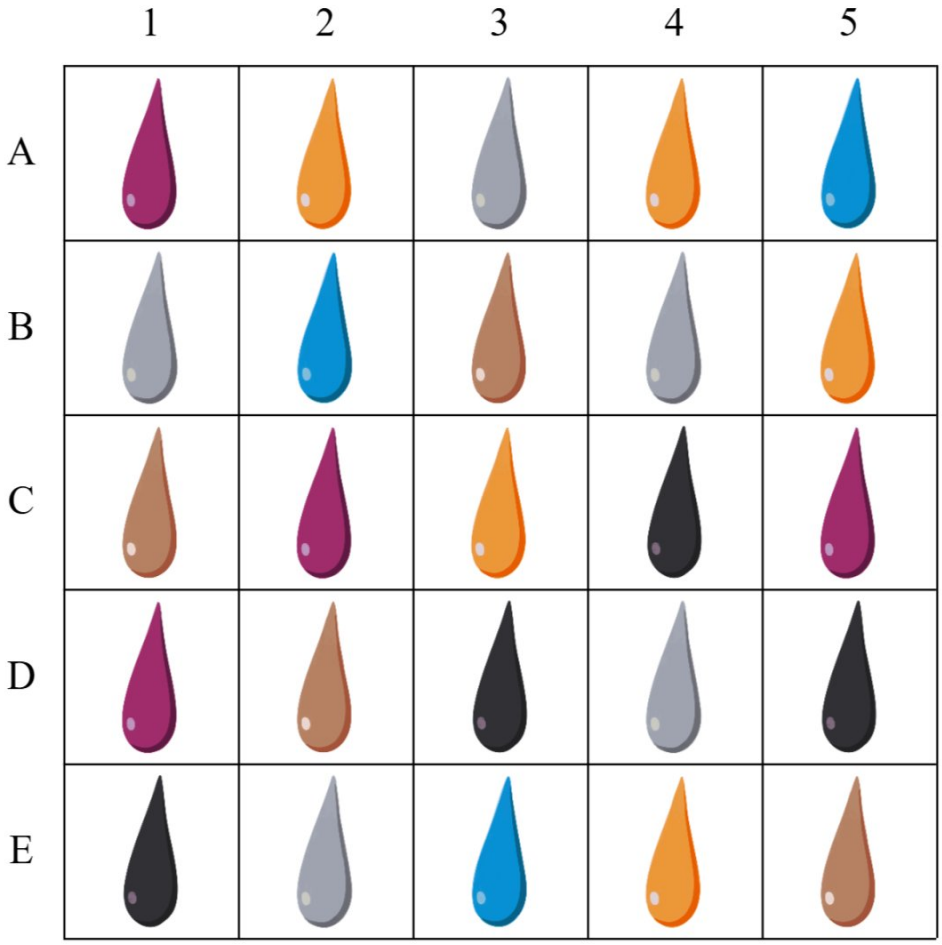

Börja vid E2.
Flytta uppåt 3 rutor.
Flytta uppåt 1 ruta.
Flytta nedåt 1 ruta.
Flytta nedåt 1 ruta Var är skatten?

Made with LessonCraftStudio.com