Skattjakt

Följ ledtrådarna och hitta skatten!

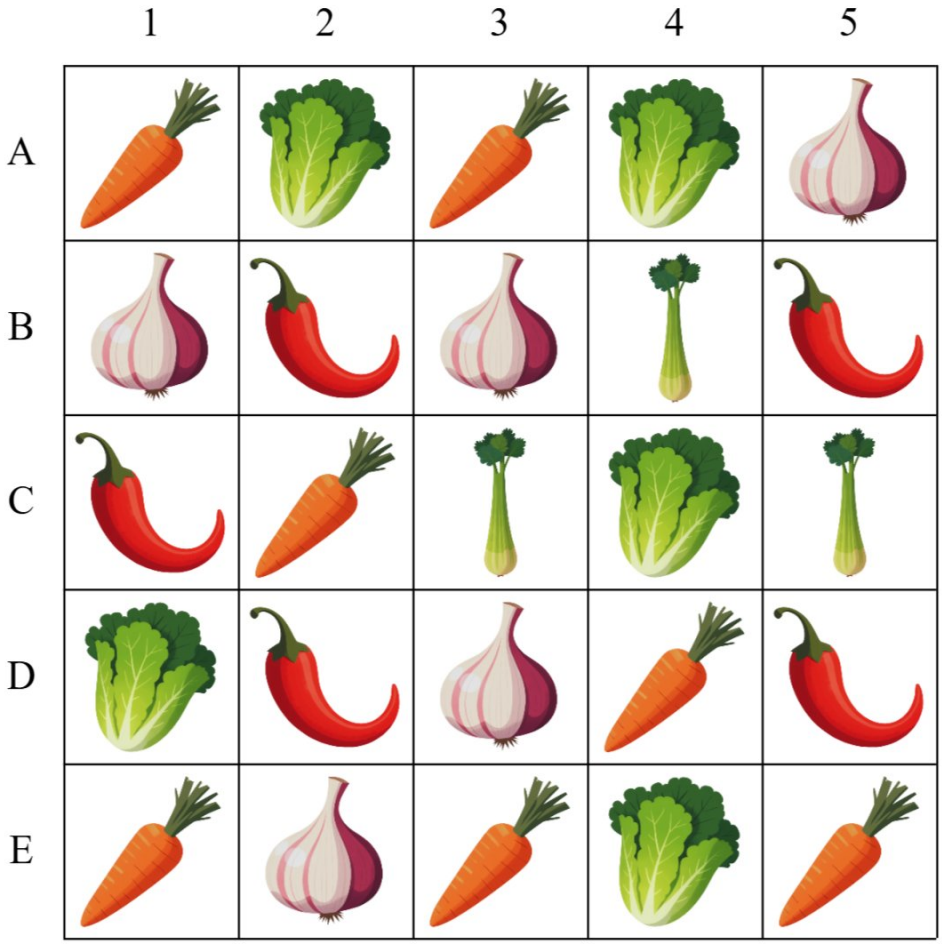

Börja vid D4.
Flytta åt vänster 1 ruta.
Flytta nedåt 1 ruta.
Flytta åt höger 2 rutor.
Flytta uppåt 2 rutor Var är skatten?

Made with LessonCraftStudio.com