Skattjakt

Följ ledtrådarna och hitta skatten!

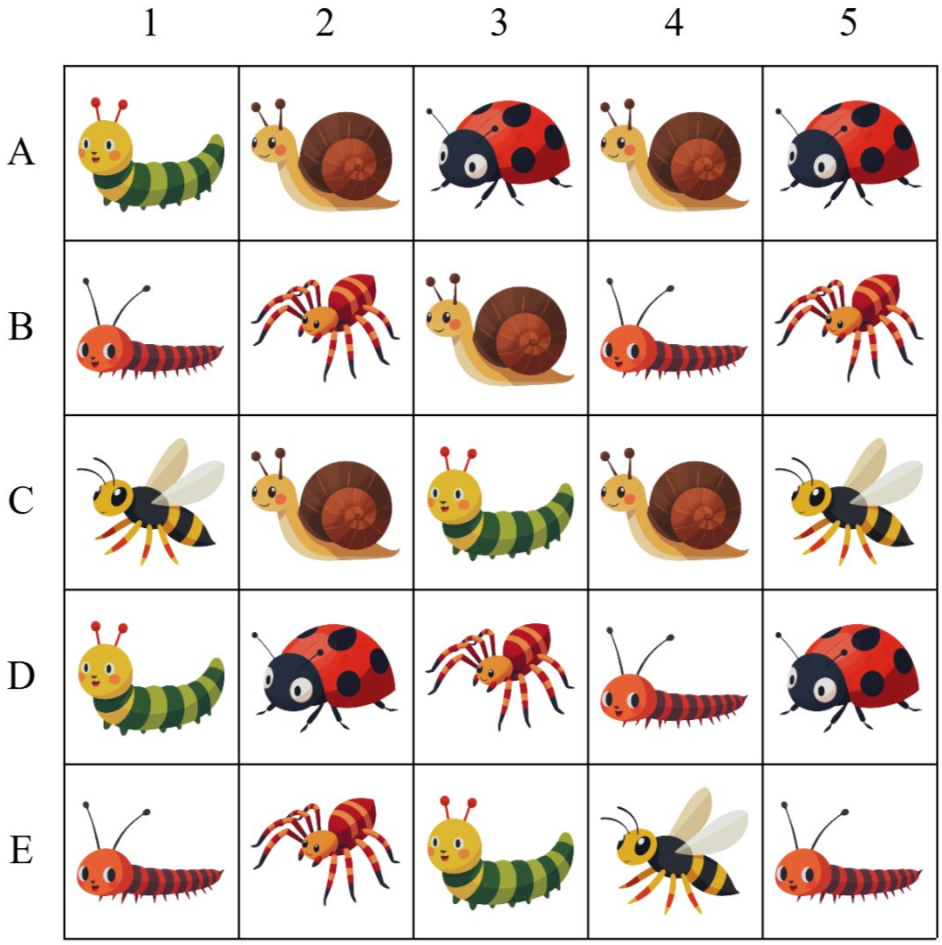

Börja vid C4.
Flytta nedåt 1 ruta.
Flytta uppåt 2 rutor.
Flytta nedåt 3 rutor.
Flytta uppåt 3 rutor Var är skatten?

Made with LessonCraftStudio.com