Skattjakt

Följ ledtrådarna och hitta skatten!

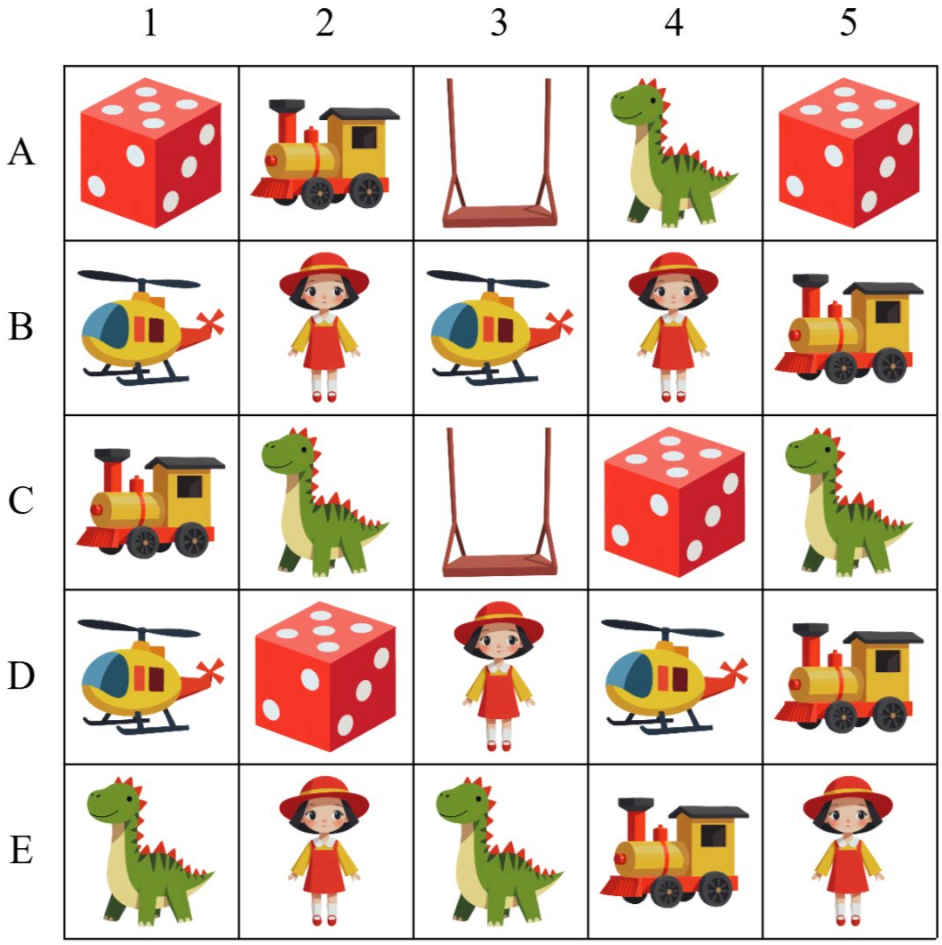

Börja vid C2.
Flytta nedåt 1 ruta.
Flytta uppåt 2 rutor.
Flytta åt höger 3 rutor.
Flytta åt vänster 1 ruta Var är skatten?

Made with LessonCraftStudio.com