Skattjakt

Följ ledtrådarna och hitta skatten!

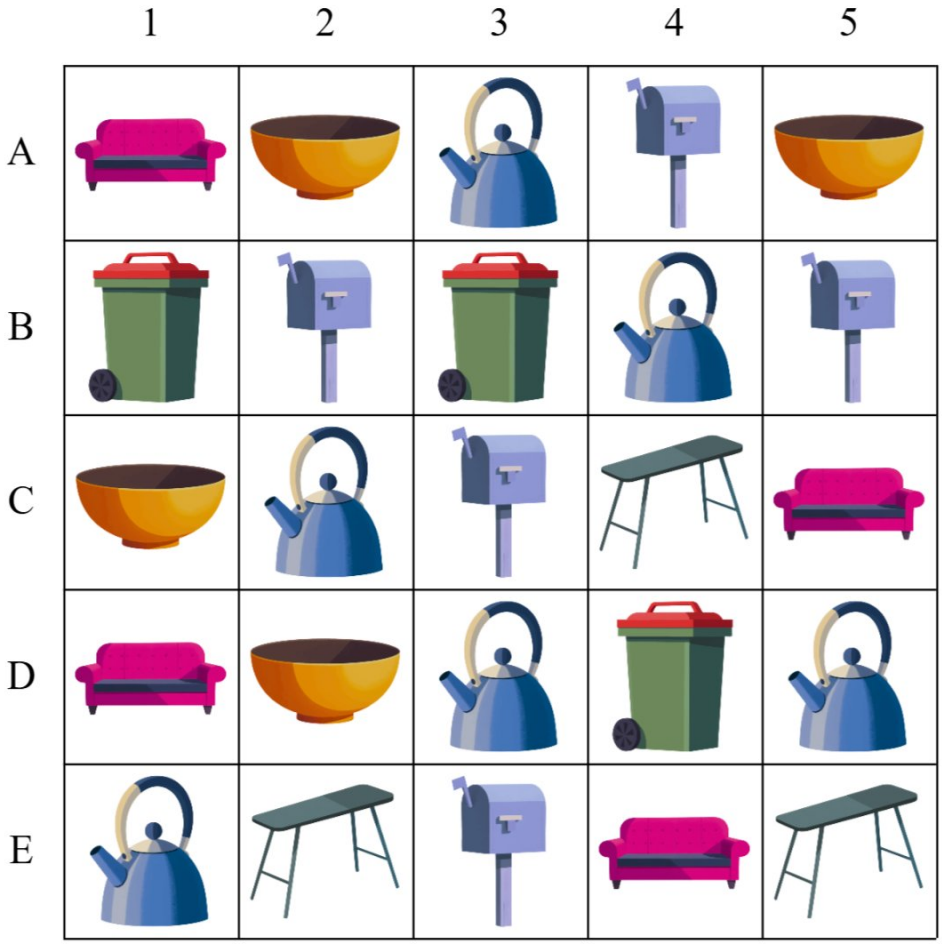

Börja vid D4.
Flytta uppåt 3 rutor.
Flytta nedåt 1 ruta.
Flytta nedåt 1 ruta.
Flytta åt höger 1 ruta Var är skatten?

Made with LessonCraftStudio.com