Skattjakt

Följ ledtrådarna och hitta skatten!

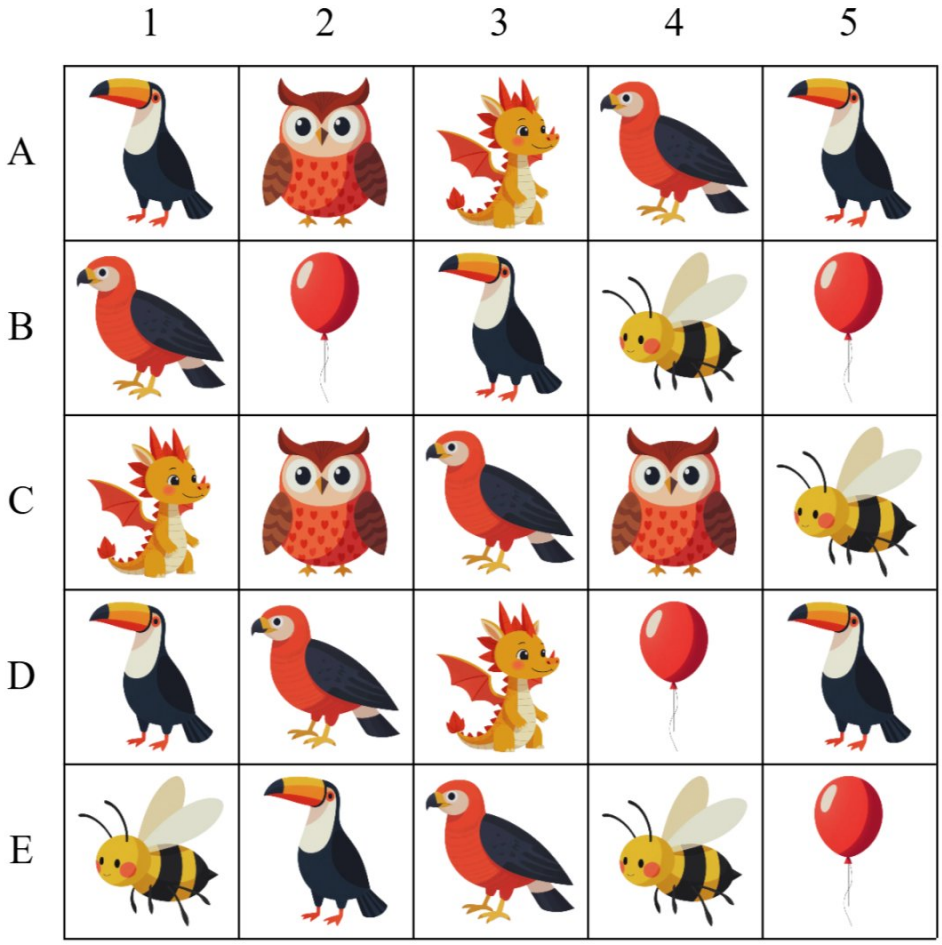

Börja vid A1.
Flytta nedåt 3 rutor.
Flytta åt höger 1 ruta.
Flytta åt höger 2 rutor.
Flytta åt höger 1 ruta Var är skatten?

Made with LessonCraftStudio.com