Skattjakt

Följ ledtrådarna och hitta skatten!

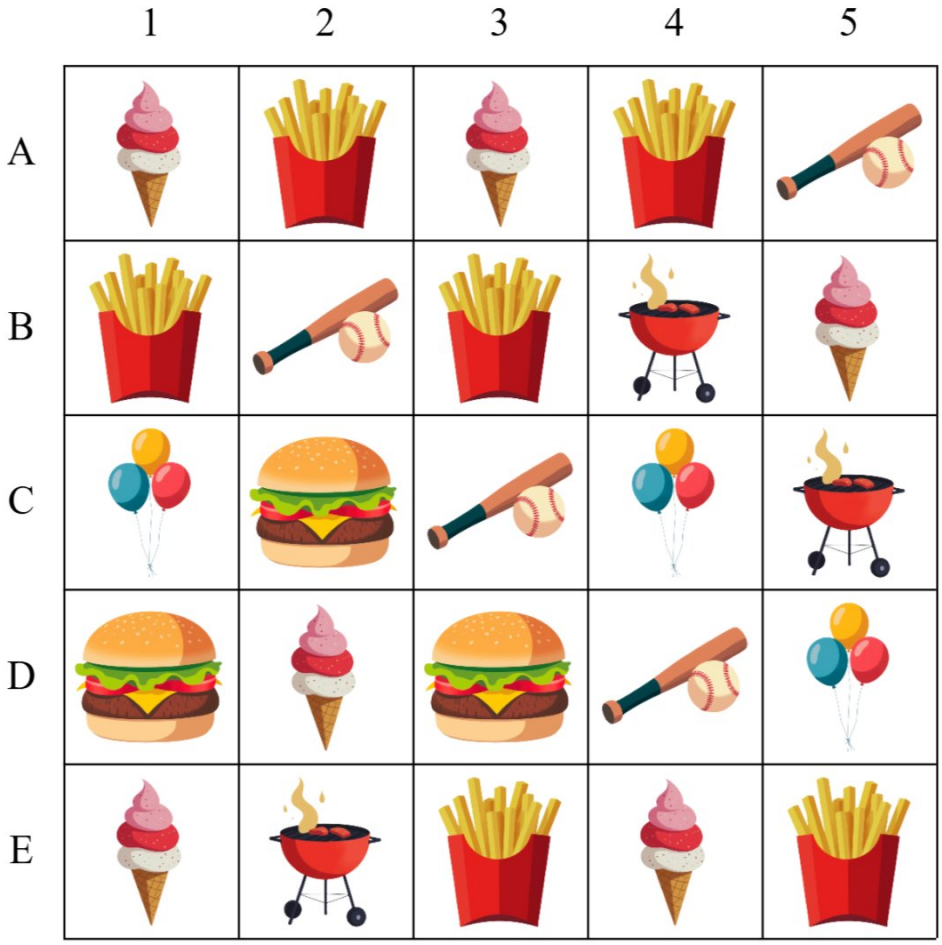

Börja vid A1.
Flytta österut 1 ruta.
Flytta österut 3 rutor.
Flytta söderut 3 rutor.
Flytta västerut 3 rutor Var är skatten?

Made with LessonCraftStudio.com